98-ASL
通識教育
(現代世界)

香港考試局
一九九八年香港高級程度會考

通識教育(現代世界) 高級補充程度

本試卷必須用中文作答
兩小時三十分鐘完卷(上午八時三十分至上午十一時)

1. 本卷設甲、乙兩組。甲組佔本單元分數 75%，乙組則佔 25%。
2. 考生須回答甲組全部試題，並自乙組選答一題。
3. 各題答案須寫在同一答題簿內。
4. 每題佔分於題末括號內顯示，用以提示答案所需之篇幅；答案可爲一段或若干段。
5. 本科的著重點在測試考生的表達能力，以及能否以清晰、簡明及合乎邏輯的論據支持個人的觀點，而非背誦資料的能力。

甲組 *[佔本單元分數75%]*

本組各題全答。

1. 細閱資料A及B：

資料A

> 日本駐聯合國大使在一次訪談中說：「日本一向以來都有參與國際事務，但卻並不積極。現時日本在國際事務上的取向不再是消極的參與。日本人能更主動地參與國際事務，是非常重要的。」

資料B

> 重訂的美日盟約把日本的防衛職責從被動的觀察者提升到地區性的供應者的位置。它把兩國的安全聯盟的範圍，從只限於國內防衛轉移至有限的區域性軍事部署。在40個涉及區域性行動的範疇內，日本將會協助美軍，例如供應軍需品和維修美軍裝備等。日本船艦可參與執行國際認可的禁運行動、掃雷、搜索與拯救等工作。兩國也會增加共用的基地及港口，並增強情報合作。

(a) 有關日本在國際事務上的角色，資料 A 及 B 所反映的觀點有互補作用還是相互矛盾？試加以解釋。 (8%)

(b) 要維持地區的穩定，日本在國際事務上應扮演一個怎樣的角色？試申述你的看法。 (17%)

2 細閱下列資料：

	英國	德國	埃及	尼日利亞	柬埔寨	尼泊爾
城市人口	89%	86%	45%	39%	14%	14%
人均國民生產總值(美元)	18,800	24,905	1,030	340	215	200
人口增長	0.3%	0.7%	2.2%	2.9%	2.5%	2.3%
通脹率(消費者價格指數)	2.8%	1.8%	5.7%	30.5%	6.5%	9.1%
年出口總值(十億美元)	247	521	4.7	10.3	0.9	0.4
儲備，不包括黃金(十億美元)	40.7	81.6	16.8	2.7	0.3	0.6
每一台電話使用人數	1.9	1.8	20.8	260.5	1,212.0	174.0
預期壽命	76	76	64	53	52	54
識字率	100%	100%	51.4%	57.1%	37.8%	27.5%

(a) 根據上列資料，指出並比較已發展國家及發展中國家的特點。 (8%)

(b) 你在題(a)指出的特點，怎樣促成了發展中國家現正面對的問題？試加以解釋。(17%)

Provided by dse.life

3. 細閱下列資料：

誰害怕國際貨幣基金組織？

上週[1997 年 8 月初]，當泰國就一籃子救援措施與國際貨幣基金組織商議的時候，該組織過往對付肯尼亞的行動顯示談判將會甚爲艱巨。國際貨幣基金組織中止了對肯尼亞的援助，聲稱這個非洲國家未能控制貪污。

下列爲泰國及其他亞洲國家對國際貨幣基金組織承諾達成的一些主要目標：

	年份	援助金額(百萬美元)	主要目標
柬埔寨	1994–97	115.4	• 國內生產總值年增率 7% (1996 年：6%)
			• 通脹率少於 8% (1996 年：10%)
			• 軍事改革
			• 公營企業私有化
			• 改善對商業銀行的管制
巴基斯坦	1995–97	772.6	• 國內生產總值增長 5.5% (1996 年：3.1%)
			• 9%通脹率 (1996 年：13.8%)
			• 加快開放貿易及私有化
菲律賓	1994–97	1,086.6	• 1997 年國內生產總值增長 6.3% (1996 年：5.5%)
			• 1997 年通脹率 6.5% (1996 年：8.4%)
			• 國際貨幣基金組織的監管將於 1997 年 12 月結束，比原定時間落後 5 個月，因爲菲律賓國會未能通過稅務改革法案
泰國	1997–2000	10,000	• 1997 年及 1998 年國內生產總值增長 3% (1996 年：6.4%)
			• 來往帳目虧損在1997 年佔國內生產總值 5% 及在 1998年佔國內生產總值 3% (1996 年：8%)
			• 容許金融機構破產
			• 貨物增值稅由 7% 提高至 10%
越南	1994–97	497.7	• 國內生產總值增長 9.5% (1996 年：9.5%)
			• 9% 通脹率 (1996 年：6%)
			• 開放外匯及貿易限制
			• 籌備引入貨物增值稅
			• 改革國營企業

(a) 就資料所示有關國際貨幣基金組織提供援助的條件，你可以綜合出哪幾個類別？ (8%)

(b) 國際貨幣基金組織提供援助的條件，是否過份照顧已發展國家的利益？試參考上列資料，釋你的看法。 (17%)

乙組 *[佔本單元分數25%]*

本組選答一題。

4. 細閱下列資料：

不平等的夥伴

東南亞國家聯盟(東盟)中 6 個較富裕的成員國與 4 個新加入的較貧窮國家在社會及經濟上的鴻溝，使一些觀察家懷疑擴大了的東盟會否變成一個包括一等公民及次等公民的組織。

圖表一：人均國內生產總值(美元)

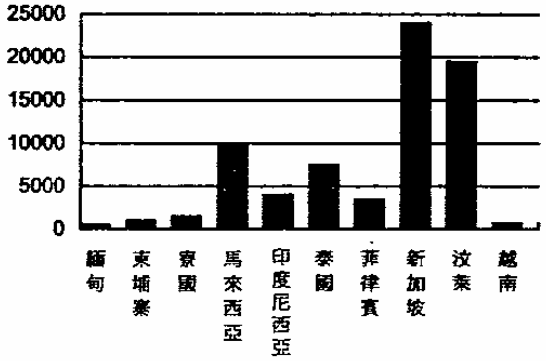

圖表二：年出口總值(十億美元)

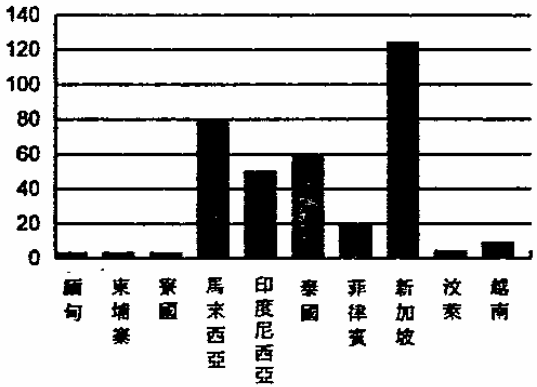

Provided by dse.life

圖表三：每一千人擁有的電話數量

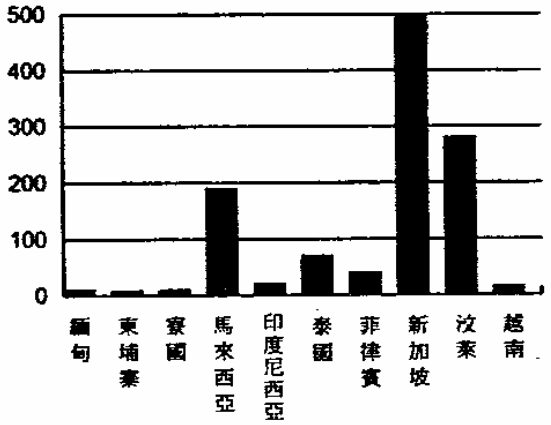

圖表四：每一萬人擁有的醫生人數

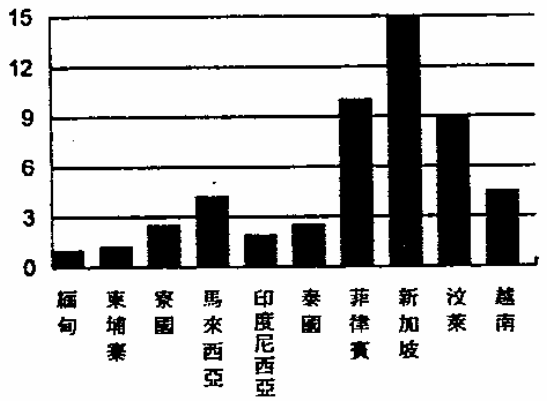

一些政治及經濟集團如東盟的影響力，會否因其成員國之間的社會及經濟差距而遭到削弱？試參考上列圖表的數據加以說明。 (25%)

5.

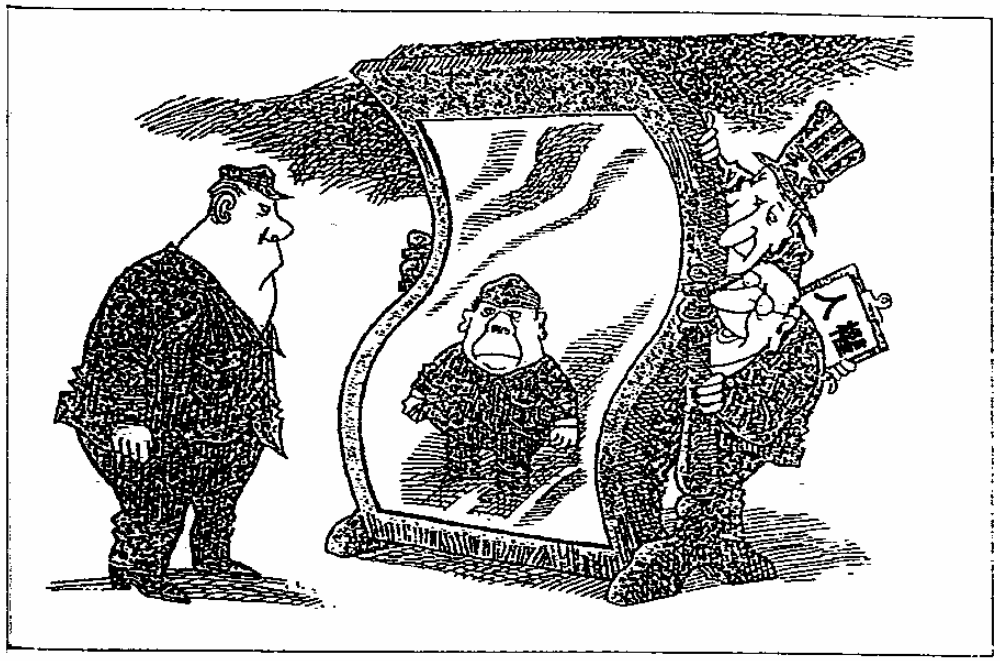

細閱下列漫畫：

6. 過及世界的新聞報導(例如對國際特赦組織發表的人權報告的報導)能否使不同的國家在人權問題上達致共識？試參考上列漫畫加以解釋。 (25%)

細閱以下節錄：

> 在一份提交聯合國大會的報告裏，聯合國秘書長安南承認「聯合國肩負了日益繁重的任務，因而其抱負與成就之間的差距愈來愈大」。爲縮減此一差距，秘書長就聯合國的管理倡議了該組織成立以來最根本的改變。爲取得較佳的協調，他建議聯合國應當由一個統合了各屬下組織及行動的「內閣」來管理。

聯合國秘書長所倡議的改革，會否使聯合國更有效地履行其世界政府的角色？試就聯合國的結構性弱點及其近期的成敗功過加以討論。 (25%)

Provided by dse.life

7. 細閱下列資料A及B：

資料A：節錄自美國總統克林頓在1998年1月27日發表的國情諮文

> 我們不但須在國內履行責任，還要兼顧整個世界。在這新世紀的前夕，我們有力量和職責去建立一個和平及安全的新時代。但是對此不可犯錯：今日可能做到的事，並不保證明天也可能。美國必須站穩立場，對抗極端民族主義的酷毒。對恐怖主義者、國際罪犯和販毒者的新威脅，我們必須予以打擊，斷絕其邪惡之路。
>
> 這些二十一世紀的掠奪者藉着科技以及資訊、思想和人民的自由流動而取得滋養，如果具大規模破壞力的武器落在他們手裏，他們將會更具殺傷力。爲了應付這些挑戰，我們樂施援手，爲通往二十一世紀之路寫出國際規則，保護那些加入國際大家庭的國家，並孤立那些反其道而行的國家……
>
> 此外，我們必須攜手對抗生化武器所造成的新威脅，以及那些試圖取得此等武器的無法無天的國家、恐怖主義者和有組織的罪犯。

資料B：節錄自美國國務卿奧爾布賴特在1998年2月19日俄亥俄州立大學公開論壇的發言

> 我們是世界上最偉大的國家，而我們現時所做的，就是擔當作爲一個必不可少的國家的角色，看看我們能夠做些什麼，爲我們的兒孫和世界上那些信守規則的人民造就一個更安全的世界。

(a) 根據資料A及B，探討美國在世界事務上的角色。美國爲何承諾擔當此一角色試加以解釋。 (13分)

(b) 假設你是克林頓政府外交政策的批評者，你會怎樣駁斥上述資料所示克林頓和奧爾布賴特的觀點？ (12分)

試卷完

Provided by dse.life