香港考試及評核局
2020年香港中學文憑考試

經濟 試卷一

一小時完卷(上午八時三十分至上午九時三十分)

考生須知

(一) 細讀答題紙上的指示。宣布開考後，考生須首先於適當位置貼上電腦條碼及填上各項所需資料。宣布停筆後，考生不會獲得額外時間貼上電腦條碼。

(二) 試場主任宣布開卷後，考生須檢查試題有否缺漏，最後一題之後應有「**試卷完**」字樣。

(三) 本試卷各題佔分相等。

(四) **本試卷全部試題均須回答。**為便於修正答案，考生宜用 HB 鉛筆把答案填畫在答題紙上。錯誤答案可用潔淨膠擦將筆痕徹底擦去。考生須清楚填畫答案，否則會因答案未能被辨認而失分。

(五) 每題只可填畫**一個**答案，若填畫多個答案，則該題**不給分**。

(六) 答案錯誤，不另扣分。

©香港考試及評核局 保留版權
Hong Kong Examinations and Assessment Authority
All Rights Reserved 2020

考試結束前不可
將試卷攜離試場

Provided by dse.life

本試卷共 45 題。選擇每題中的**最佳**答案。

1. 若一計劃經濟轉變為市場主導經濟，

(1) 該經濟的收入分佈會更不均。
(2) 更多的資源會以價格機制分配。
(3) 人們擁有全部資源的私有產權。

A. 只有 (1)
B. 只有 (2)
C. 只有 (3)
D. (1)、(2) 及 (3)

2. 農曆新年時，旅客在海濱餐廳訂座，觀賞煙花匯演。該煙花匯演是 _____，因為 _____。

A. 共用品 ..... 政府支付該煙花匯演的費用
B. 共用品 ..... 某人享用該物品不會減少其他人可享用的數量
C. 私用品 ..... 私人廠商須使用資源來生產該煙花匯演
D. 私用品 ..... 海濱餐廳座位的使用具排他性

3. 下列哪些可在以物易物的經濟中存在？

(1) 專門化
(2) 通脹
(3) 利息

A. 只有 (1)、(2)
B. 只有 (1)、(3)
C. 只有 (2)、(3)
D. (1)、(2) 及 (3)

4. 一些小投資者偏好購買債券多於股票。下列哪項是可能的原因？

A. 債券的回報普遍高於股票的回報。
B. 股票價格可能上升，而債券價格是固定的。
C. 股東需要花時間管理公司，而債券持有人則不需要。
D. 公司有贖回債券的義務，卻沒有贖回股票的義務。

Provided by dse.life

5. 若香港一家公眾有限公司在股票交易所上市，

A. 它會面對更高的利得稅率。
B. 它不能再對其會計資料保密。
C. 它的股東會享有更高的資產流動性。
D. 它會享有規模經濟。

6.

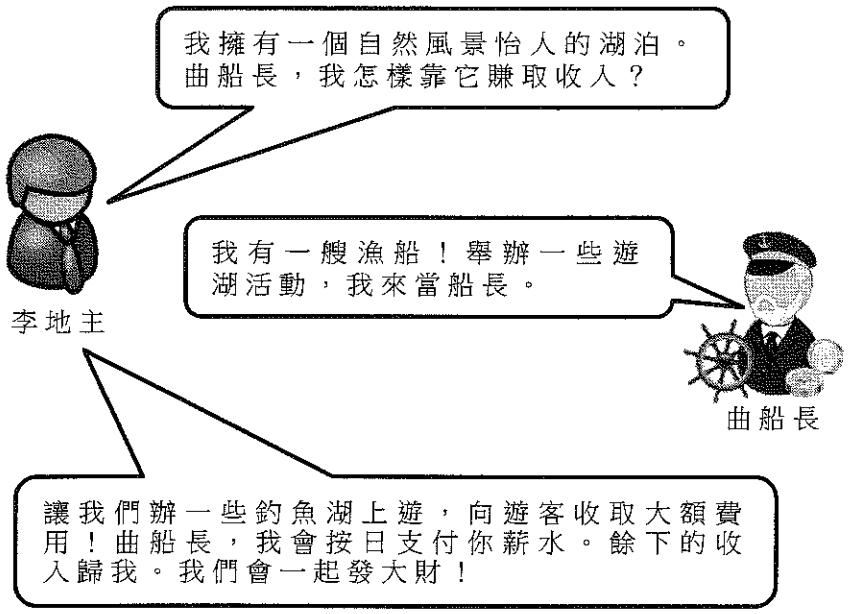

參閱以下對話。

已知土地的回報是租金，勞工的回報是工資，資本的回報是利息，企業家的回報是利潤。曲船長的收入包含了_____，而李地主所賺取的餘下收入包含了_____。

A. 工資 ..... 利潤
B. 利息 ..... 租金及利潤
C. 工資及利息 ..... 租金
D. 工資及利息 ..... 租金及利潤

7. 港島東的太安樓是著名的「為食天堂」。那裏很多小店售賣各式街頭小吃，如車仔麵、雞蛋仔、餃子和芒果糯米糍。來自不同地區的顧客均在太安樓大飽口福。

根據以上資料，太安樓的街頭小吃店能_____。

A. 享有內部規模經濟
B. 享有外部規模經濟
C. 承受內部規模負經濟
D. 承受外部規模負經濟

Provided by dse.life

8. 下表顯示某廠商的生產計劃。該廠商只採用兩種要素，即勞力和機器。

機器（單位）	勞力（單位）	勞力的平均產量（單位）
4	1	20
4	2	21
4	3	22
4	4	X

若上述資料說明邊際回報遞減定律，X的值_____。

A. 可以是 23
B. 可以小於 22
C. 必然大於 22
D. 必然小於 22

9. 參考以下某利潤極大化廠商的成本與產出關係表。

數量（單位）	1	2	3	4	5
平均成本($)	5	6	7	8	9

若每單位產量的平均成本降低$1，而市場價格是$8，

A. 最低生產成本為$18。
B. 利潤極大化產量是3單位。
C. 最大利潤是$10。
D. 每單位產出的邊際成本會維持不變。

10. 小明在一家渡假酒店預訂了一間房。後來他發現小欣在同一家酒店以較低價格預訂了一間房。下列哪些是這價格差異的可能原因？

(1) 小明的預訂屬不可退款，而小欣的預訂可免費取消。
(2) 小明預訂了週末的房間，而小欣預訂了平日的房間。
(3) 小明預訂了海景房，而小欣預訂了街景房。

A. 只有(1)、(2)
B. 只有(1)、(3)
C. 只有(2)、(3)
D. (1)、(2)及(3)

11. 當澳洲紅酒的價格由$70下降至$50，其需求量由100單位上升至122單位。在上述的價格範圍內，澳洲紅酒需求的弧彈性是多少？

A. 0.59
B. 0.77
C. 1.30
D. 1.68

Provided by dse.life

12. 當導出某物品的市場供應曲線時，下列哪項／些會假設為不變？

(1) 該物品的市場價格
(2) 該物品的生產要素價格
(3) 預期該物品在將來的價格

A. 只有(1)
B. 只有(2)
C. 只有(3)
D. 只有(2)、(3)

13. 近年，中國對私家車的需求上升，這吸引了福士汽車（一家德國汽車製造商）在中國開設汽車製造工廠。

上述個案說明了價格的_____功能，因為_____。

A. 配給 ..... 在中國，私家車賣給最高價值的用家
B. 配給 ..... 在德國，較少買家願意購買私家車
C. 分配 ..... 在德國，私家車的供應下降
D. 分配 ..... 在中國，更多的資源投放在私家車的生產上

14.

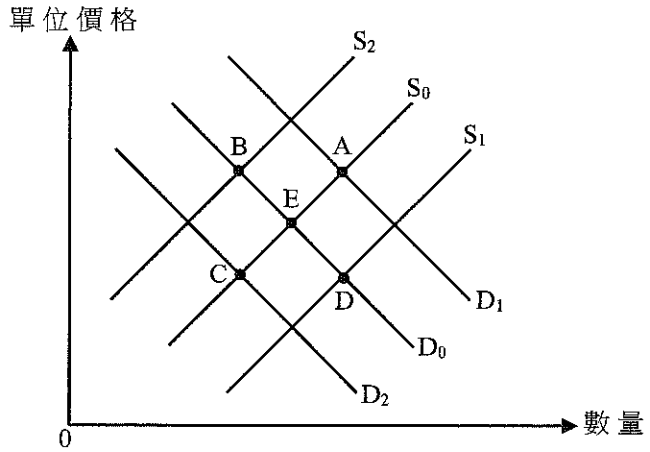

參閱以下物品 Y 的供需圖。

假設物品Y是劣等物品，而原初市場均衡點是E。若消費者的平均收入水平下降，新的市場均衡點會是_____。

A. A
B. B
C. C
D. D

Provided by dse.life

15. 下表顯示某物品的供需表。

價格 ($)	需求量 (單位)	供應量 (單位)
20	70	40
22	60	45
24	50	50
26	40	55
28	30	60

若政府給該物品的生產商每單位$6補貼，政府提供的補貼總額會是_____，而消費者補貼份額和生產者補貼份額的比率會是_____。

A. $300 ..... 1:1
B. $300 ..... 1:2
C. $360 ..... 1:1
D. $360 ..... 1:2

16.

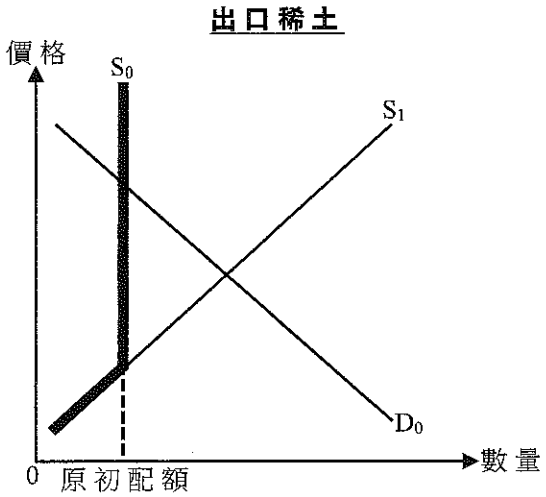

參考以下中國稀土出口的供需圖。

若中國取消對稀土的出口配額，

(1) 稀土的出口價格會下降。
(2) 稀土的出口數量會上升。
(3) 出口稀土的總交易價值會下降。

A. 只有(1)、(2)
B. 只有(1)、(3)
C. 只有(2)、(3)
D. (1)、(2)及(3)

Provided by dse.life

17. 某非牟利組織支持增加香煙稅。該組織透露，香煙價格每增加 10%，香煙總成交量則下降 4%。下列哪項關於香煙稅的陳述是**不正確**的？

A. 上述個案說明了需求定律。
B. 在增加香煙稅後，對香煙的總支出會增加。
C. 增加香煙稅可能導致收入不均加劇。
D. 香煙稅有助於減輕香煙生產不足的問題。

18.

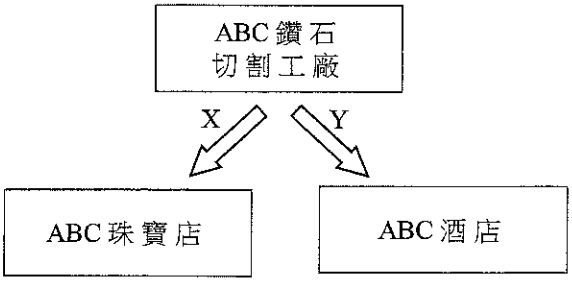

ABC鑽石切割工廠的業務擴張如下：

對 ABC鑽石切割工廠來說，X和 Y所示的擴張類型分別是_____ 擴張和_____擴張。

A. 後向 ..... 集團
B. 後向 ..... 側向
C. 前向 ..... 集團
D. 前向 ..... 側向

19. 細閱下列的新聞撮要：

> 近十年來，由於需求持續上升，柏林住宅單位的租金已上升一倍。為了應付該問題，柏林政府實施「租金凍結法」，限制住宅單位的租金最少 5 年內不能增加。

假設香港推行類似的法例。下列哪項陳述是正確的？

A. 堅尼系數會上升。
B. 政府的物業稅收入會上升。
C. 若住宅單位的需求持續上升，效率損失會出現。
D. 物業擁有人會有較高意欲裝修其單位。

Provided by dse.life

20.

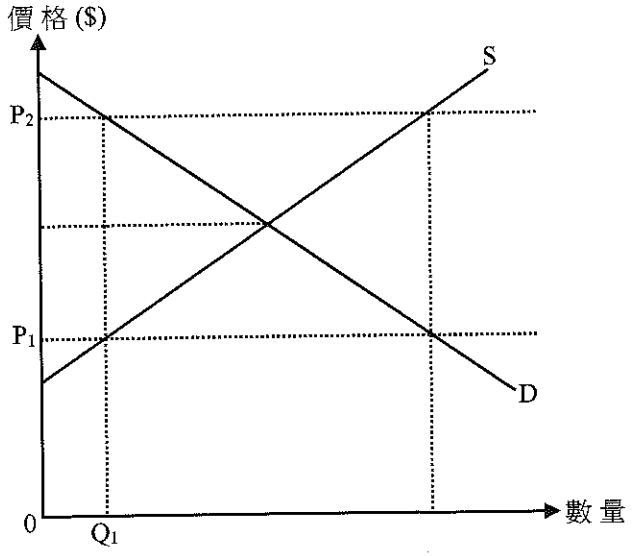

參閱以下物品X的供需圖。

若物品X的價格下限由P_1轉變至P_2，

A. 生產者盈餘會上升。
B. 物品X的交易量會維持在Q_1。
C. 效率損失會增加。
D. 物品X的超額需求會轉變成超額供應。

21.

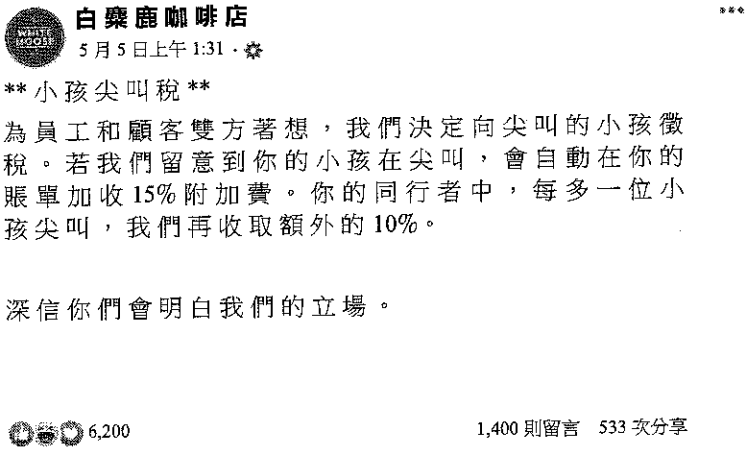

參考以上資料，下列哪項陳述是正確的？

A. 小孩在咖啡店尖叫引致負面界外影響，而所有咖啡店應該採取相似的政策以回復效率。
B. 對小孩尖叫的額外收費增加有尖叫小孩的人士的邊際私人成本。
C. 「小孩尖叫稅」是政府解決私人成本和社會成本分歧的一種方法。
D. 「小孩尖叫稅」是一種歧視，故此不應實施。

Provided by dse.life

22.

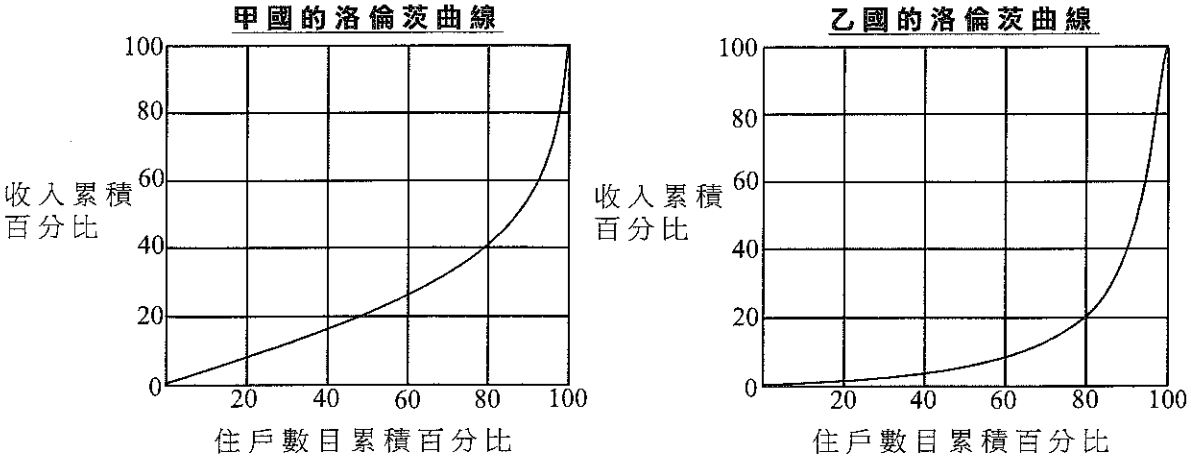

細閱以下兩條洛倫茨曲線。

與乙國相比，

A. 甲國的堅尼系數較高。
B. 甲國的生活水準較高。
C. 甲國最高端20%的住戶的總收入較低。
D. 甲國的收入分佈較均等。

23. 下表顯示 2018年女性與男性按年齡劃分的平均年收入資料。

年齡	女性平均年收入 (港幣$)	男性平均年收入 (港幣$)
20 - 29	122 000	121 000
50 - 59	482 000	645 000

下列哪些可能解釋以上資料所示的現象？

(1) 女性傾向於比男性更早離開職場以照顧家庭，以致擔任公司高職的女性較少。
(2) 勞動市場的性別歧視存在於年長一輩中。
(3) 人力資本的積累導致不同年齡組別的收入差異。

A. 只有 (1)
B. 只有 (2)
C. 只有 (3)
D. (1)、(2) 及 (3)

Provided by dse.life

24. 下表顯示2019年4至6月本港的就業數據。

	人數('000)
人口	7524
15歲或以上人士	6590
就業人口	3871
失業人口	114
就業不足人口	41

根據以上數據，就業不足率是_____。

A. 0.55%
B. 0.62%
C. 1.03%
D. 1.06%

25. 在計算香港的本地居民總收入時，下列哪項應從香港的本地生產總值中扣除？

A. 一家香港足球會付給一支日本球隊來港進行一場表演賽的費用
B. 一家香港地產發展商從其於日本的住宅物業賺得的租金
C. 一家日本保險公司從香港的金融投資賺得的資本增益
D. 一家日本上市公司付給一名香港居民的股息

26.

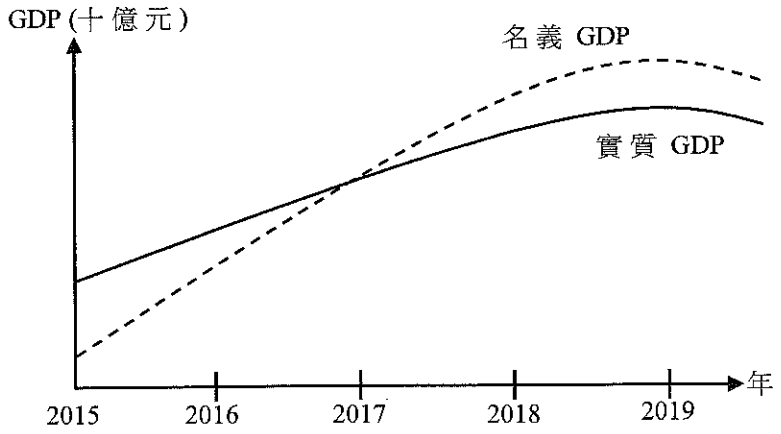

下圖顯示甲國的本地生產總值(GDP)。

下列哪項有關甲國的陳述是正確的？

A. 2016至2018年間，價格水平上升。
B. 2017年之前出現通貨收縮。
C. 2017年實際通脹率相等於預期通脹率。
D. 自2016年起，名義GDP一直上升。

Provided by dse.life

27. 下列哪項是某國短期總供應曲線向左移的原因？

A. 價格水平持續上升。
B. 該國的最大出口市場遭逢經濟衰退。
C. 更多公民移居外國。
D. 由於制度因素，勞工的工資緩慢下調。

28.

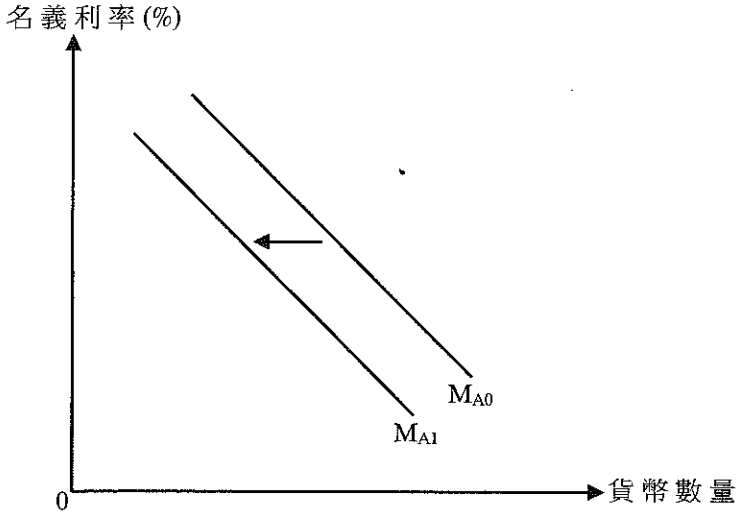

下圖顯示某經濟的資產貨幣需求。

下列哪項會引致以上的資產貨幣需求轉變？

A. 名義利率增加。
B. 貨幣基礎收縮。
C. 電子錢包（如支付寶 Alipay）的使用日趨普及。
D. 持有債券的預期回報率上升。

29. 在香港，持牌銀行持有的法定貨幣包括在_____之內。

(1) 貨幣基礎
(2) 貨幣供應定義二
(3) 貨幣供應定義三

A. 只有(1)
B. 只有(2)
C. 只有(2)、(3)
D. (1)、(2)及(3)

Provided by dse.life

30. 參考以下有關某經濟的資料。假設所有銀行均沒持有超額儲備。

	百萬元
公眾流通的貨幣	10
貨幣基礎	30
貨幣供應	110

若公眾把所有現金存入銀行系統，

A. 實際銀行乘數會是 4。
B. 最大貸款額會是 120 百萬元。
C. 最大存款額會是 140 百萬元。
D. 新的貨幣供應會是 160 百萬元。

31.

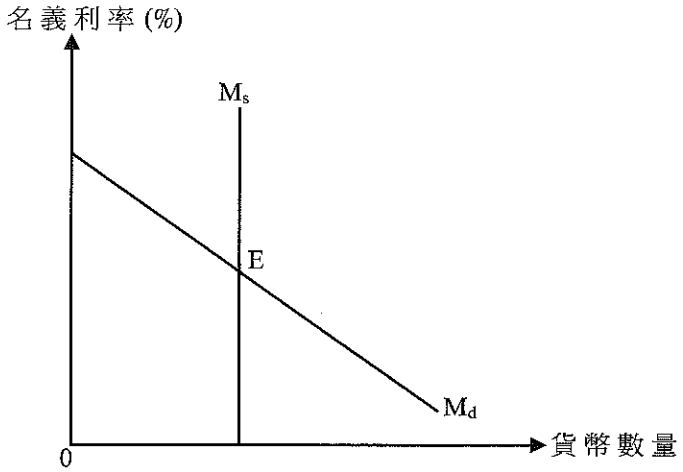

下圖顯示某經濟的貨幣供應曲線 (M_s) 和貨幣需求曲線 (M_d)。假設原初均衡點是 E。

若公眾的收入增加，而中央銀行向公眾發售政府債券，則利率_____，貨幣數量_____。

A. 會減少 ..... 會增加
B. 會增加 ..... 可能增加或減少
C. 可能增加或減少 ..... 會減少
D. 會增加 ..... 會減少

Provided by dse.life

32. 下列哪項屬收縮性貨幣政策？

A. 增加貼現率
B. 增加薪俸稅率
C. 減低法定儲備比率
D. 減低移民的配額

33. 下列哪項會令實際銀行乘數上升？

A. 公眾傾向持有更多的現金。
B. 信用卡的使用日漸普及。
C. 中央銀行調高法定儲備比率。
D. 銀行存款的利率下降。

34. 當非預期通脹出現，下列哪位人士會得益？

A. 一位根據物價指數調整其租金的業主
B. 一位以浮動利率借出一筆款項的債主
C. 一位與僱員簽訂固定名義薪酬合約的僱主
D. 一位領取每月定額長俸的退休公務員

35. 下列哪些政策會抵銷了投資意願上升對價格水平的影響？

(1) 利得稅率上升
(2) 轉移支付上升
(3) 免稅額下降

A. 只有(1)、(2)
B. 只有(1)、(3)
C. 只有(2)、(3)
D. (1)、(2)及(3)

續 後 頁

Provided by dse.life

36.

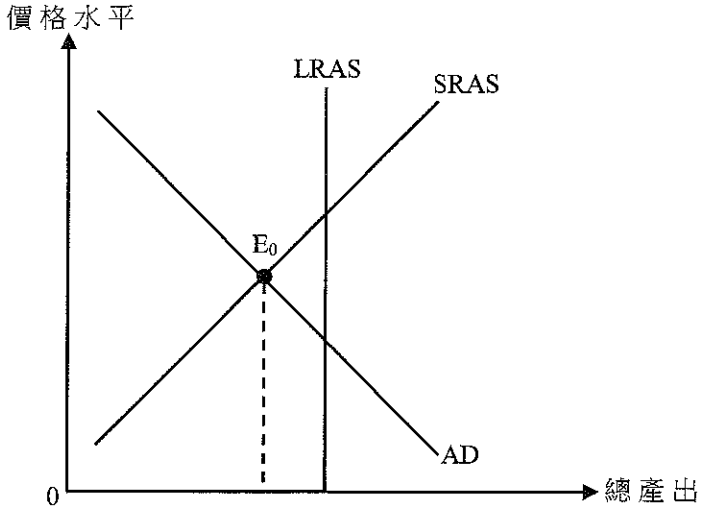

下圖顯示某經濟的總需求曲線、短期總供應曲線和長期總供應曲線。

假設該經濟原初於 E_0 運作，而總進口值與總出口值相等。若政府減少長者社會保障援助金額，在短期內，通縮（產出）差距會_____，並會出現_____。

A. 收窄 ..... 貿易盈餘
B. 收窄 ..... 貿易赤字
C. 擴闊 ..... 貿易盈餘
D. 擴闊 ..... 貿易赤字

37. 一位經濟學家指出：「我國股票價格持續下挫，已經影響消費支出及貨幣需求。我們應該推出政策以紓緩對產出水平和利率的影響。」下列哪項政策能於短期同時穩定該國的產出水平和利率？
（假設在這情況下，利率主要受資產貨幣需求的影響。）

A. 政府增加對貧困人士的現金津貼。
B. 政府提供進口貨品的關稅豁免。
C. 中央銀行指示商業銀行收緊私人貸款條件。
D. 中央銀行從公眾購入政府債券。

38. 在 2019 年，日本政府調高了向大部分物品和服務所徵收的普及銷售稅，稅率由 8% 調高至 10%。其結果是，

(1) 收入不均會擴大。
(2) 財政赤字會消除。
(3) 無形貿易赤字會下降。

A. 只有 (1)
B. 只有 (2)
C. 只有 (3)
D. (1)、(2) 及 (3)

Provided by dse.life

39. 以下為稅務局使命的撮要。

我們的使命
我們致力 - 以有效率及有成本效益的方法收取稅款 - 協助員工具備應有的知識、技巧和態度，從而竭盡所能，實踐我們的抱負

上述使命符合亞當史密夫所提出的徵稅_____原則。

A. 公平
B. 確定
C. 方便
D. 經濟

40. 陳先生在內地營運一家工廠並賺取豐厚的利潤。最近，他在香港買入了一所住宅和一輛二手電動車，並從其持有的匯豐銀行股票獲得股息。

根據以上資料，他要向香港政府繳交下列哪種／些稅項？

(1) 物業稅
(2) 印花稅
(3) 利得稅
(4) 首次登記稅

A. 只有(2)
B. 只有(1)、(4)
C. 只有(2)、(3)
D. 只有(1)、(3)、(4)

41. 在**沒有**稅項豁免的情況下，約翰需繳付入息稅 $15000，而瑪莉則需繳付 $35000。

假設政府建議以下入息稅的豁免措施：

	豁免稅額
措施 I	入息稅的 75%，最高 $30000
措施 II	入息稅的 100%，最高 $20000

約翰會偏好_____，而瑪莉會偏好_____。

A. 措施 I ..... 措施 I
B. 措施 I ..... 措施 II
C. 措施 II ..... 措施 I
D. 措施 II ..... 措施 II

Provided by dse.life

42. 下表顯示甲國和乙國於進行國際貿易前對兩種物品的消費數量。假設兩國均使用一單位的資源來生產物品 X 和一單位的資源來生產物品 Y。

	貿易前的消費數量（單位）		
	物品 X		物品 Y
甲國	100	及	25
乙國	80	及	40

若甲國和乙國均作完全專門化生產並與對方進行貿易，兩國的總產量會有所增加：物品 X 增加_____單位，而物品 Y 增加_____單位。

A. 15 …… 15
B. 15 …… 20
C. 20 …… 15
D. 20 …… 20

43.

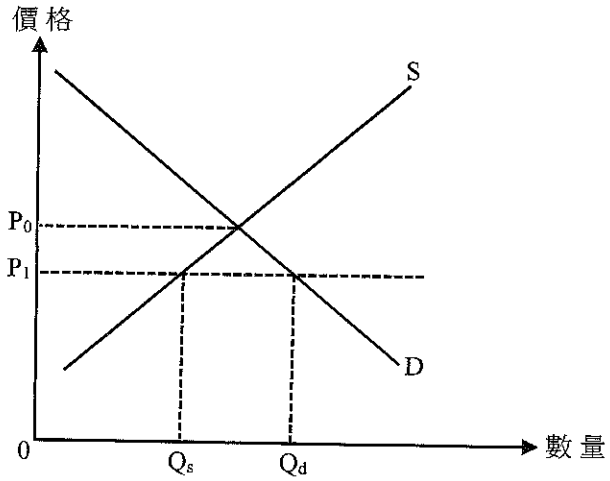

下圖顯示在某小型開放經濟中物品 X 的市場情況。

P_0 是貿易前的價格，而 P_1 是貿易後的價格。在該經濟開放國際貿易後，下列哪些有關物品 X 的陳述是正確的？

(1) 本地消費者對物品 X 的總支出會是 $P_1 \times Q_d$。
(2) 本地生產物品 X 的價值會是 $P_1 \times Q_s$。
(3) 物品 X 的短缺會是 $Q_d - Q_s$。

A. 只有 (1)、(2)
B. 只有 (1)、(3)
C. 只有 (2)、(3)
D. (1)、(2) 及 (3)

Provided by dse.life

44. 下表顯示歐元兌美元的匯率轉變。

日期	匯率
2018年9月22日	1歐元＝1.176美元
2019年8月22日	1歐元＝1.109美元

上述匯率的轉變會引致_____下降。

A. 到訪美國的歐洲遊客人數
B. 從歐洲出口至美國的物品數量
C. 美國出口至歐洲的貨物總值（以歐元計算）
D. 歐洲出口至美國的貨物總值（以美元計算）

45. 在香港的聯繫匯率制度下，下列哪項陳述是正確的？

A. 本港的貨幣供應定義一必須有美元的全數支持。
B. 當美元兌其他貨幣貶值，香港的出口量會上升。
C. 港元相對美元的市場匯率是固定的。
D. 本港市民可以向三家發鈔銀行賣出1美元以換得7.8港元。

試 卷 完

本試卷所引資料的來源，將於香港考試及評核局稍後出版的《香港中學文憑考試試題專輯》內列明。

Provided by dse.life