甲部 (44 分)

1. 某國正考慮通過填海取得更多土地，以興建住宅單位。解釋在以下情況，填海的機會成本會否改變：

(a) 由於技術原因，在填海所得土地上興建的樓宇限高兩層。 (2 分)

(b) 填海造地所需的材料出現短缺。 (3 分)

寫於邊界以外的答案，將不予評閱。

寫於邊界以外的答案，將不予評閱。

寫於邊界以外的答案，將不予評閱。

Provided by dse.life

請在此貼上電腦條碼

2. 李嘉誠基金以「善用錢」計劃的名義，向在元朗、屯門及離島區居住並應考 2018 年香港中學文憑考試的每名考生無條件發放 5000元現金。

陳述 A： 該計劃可以改善這些地區考生的公開考試成績。

陳述 B： 該計劃可以令香港更公平。

(a) 解釋陳述 A 是否一項實證性陳述。 (2 分)

(b) 論證陳述 B。 (4 分)

寫於邊界以外的答案，將不予評閱。

寫於邊界以外的答案，將不予評閱。

寫於邊界以外的答案，將不予評閱。

Provided by dse.life

3. 舉出香港**一家**公營公司的例子。就所舉例子，提出由公營公司而非私營企業提供該服務的**兩個**好處。 (3 分)

4. 接受疫苗注射是防止感染流感病毒及保護自己的一個有效方法。運用界外影響的概念，解釋為什麼政府對接種季節性流感疫苗提供補貼可能會改善經濟效率。 (4 分)

寫於邊界以外的答案，將不予評閱。

寫於邊界以外的答案，將不予評閱。

寫於邊界以外的答案，將不予評閱。

Provided by dse.life

請在此貼上電腦條碼

5. 王氏一家和陳氏一家是鄰居。寫出以下每項安排所涉及的**一個**經濟概念，並解釋為什麼該安排對兩個家庭有利。

(a) 王先生教兩家的孩子英語，而陳太太則教他們日語。 (3 分)

(b) 在平安夜，這兩家人一起購買食材和煮食，而不是每個家庭各自購買和煮食。 (3 分)

寫於邊界以外的答案，將不予評閱。

寫於邊界以外的答案，將不予評閱。

寫於邊界以外的答案，將不予評閱。

Provided by dse.life

6. 細閱表 1 及表 2，然後回答以下問題。

表 1：綜合消費物價指數（CCPI）的變化

2016 年	2017 年
+2.3%	+1.7%

表 2：每小時的最低工資率

2016 年	2017 年
$32.5	$34.5

(a) 根據表 1，指出在 2017 年一般物價水平的變化。 (1 分)

(b) 2017 年 1 月 1 日，小強預計該年 CCPI 的變化是 +2.3%，並以 5% 年利率將一筆款項借給潔文。2017 年 12 月 31 日，潔文連本帶利把錢還給小強。參考表 1，解釋小強會得益還是會損失。 (3 分)

(c) 潔文一直按每小時的最低工資率領取工資。參考表 1 及表 2，解釋在 2017 年她的實質工資率會如何轉變。 (3 分)

寫於邊界以外的答案，將不予評閱。

Provided by dse.life

請在此貼上電腦條碼

7. 以下是某銀行系統的資產負債表。

資產（百萬元）		負債（百萬元）	
儲備	300	存款	1000
貸款	700		

假設法定儲備比率是 20%，而公眾持有 200 百萬元現金。

(a) 計算該銀行系統的超額儲備。 (1 分)

(b) 假設公眾不再持有現金，而全部銀行借出所有超額儲備。計算貨幣供應的最大可能轉變。列示你的計算。 (4 分)

寫於邊界以外的答案，將不予評閱。

寫於邊界以外的答案，將不予評閱。

Provided by dse.life

8. 甲國的資源是乙國的兩倍。兩國均分配一半的資源生產汽車，另一半生產玩具。以下是兩國的總產出：

	汽車（單位）	玩具（單位）
甲國	100	100
乙國	100	60

(a) 解釋乙國生產汽車是否享有

(i) 絕對優勢。

(ii) 比較優勢。

(5 分)

(b) 假設交易比率是以 5 單位汽車交換 4 單位玩具。計算汽車進口國進口 10 單位汽車時的貿易得益。列示你的計算。

(3 分)

Provided by dse.life

請在此貼上電腦條碼

乙部 (60 分)

9. 歐愛美小姐是香港選美冠軍。她以在社交媒體網站展示化妝品的使用示範短片而聞名。她也在自己的網站售賣日本化妝品。

(a) 在社交媒體網站上的短片屬共用品，還是私用品？試加以解釋。 (3 分)

(b) 除了日本化妝品，她開始在其網站售賣韓國化妝品。這屬哪類擴張？舉出這類擴張的**兩個**可能原因。 (3 分)

她打算聘請兩名員工營運她的網站：

私人助理	短片設計師
職務： 安排每天日程和會議 薪金： 每月 12 000 元	職務： 製作上傳至社交媒體的短片 薪金： 每段短片 1 000 元

(c) 從歐愛美小姐的角度，舉出該私人助理的支薪方法的**一個**優點和**一個**缺點。 (2 分)

(d) 從僱員的角度，舉出該短片設計師的支薪方法的**一個**優點和**一個**缺點。 (2 分)

寫於邊界以外的答案，將不予評閱。

寫於邊界以外的答案，將不予評閱。

寫於邊界以外的答案，將不予評閱。

Provided by dse.life

寫於邊界以外的答案，將不予評閱。

寫於邊界以外的答案，將不予評閱。

寫於邊界以外的答案，將不予評閱。

Provided by dse.life

請在此貼上電腦條碼

.0. 下表顯示由 2018 年十月起生效的中國個人入息稅制的改變。

平均稅率	每月應課稅收入範圍，以人民幣（RMB）計算	
	舊稅階	新稅階
3%	少於或等於 1500	少於或等於 3000
10%	1501 – 4500	3001 – 12000
20%	4501 – 9000	12001 – 25000
25%	9001 – 35000	25001 – 35000
30%	35001 – 55000	不變
35%	55001 – 80000	不變
45%	多於 80000	不變

(a) 中國的個人入息稅屬累進稅、比例稅還是累退稅？解釋你的答案。 (2 分)

(b) 假設中國經濟出現通縮（產出）差距。以一幅總供需圖輔助，解釋以上個人入息稅制的改變會如何在短期影響該通縮（產出）差距。 (7 分)

(c) 為達至與 (b) 部對通縮（產出）差距相同的影響，一位經濟學家建議政府應降低銀行的法定儲備比率而非實施上述的稅制改變。提出**正反**論點**各一**以討論該建議。 (4 分)

寫於邊界以外的答案，將不予評閱。

Provided by dse.life

寫於邊界以外的答案，將不予評閱。

寫於邊界以外的答案，將不予評閱。

寫於邊界以外的答案，將不予評閱。

Provided by dse.life

11. 廣深港高速鐵路（高鐵）在 2018 年9月啟用。

(a) 解釋高鐵啟用對本港勞工流動性的影響。 (3 分)

(b)

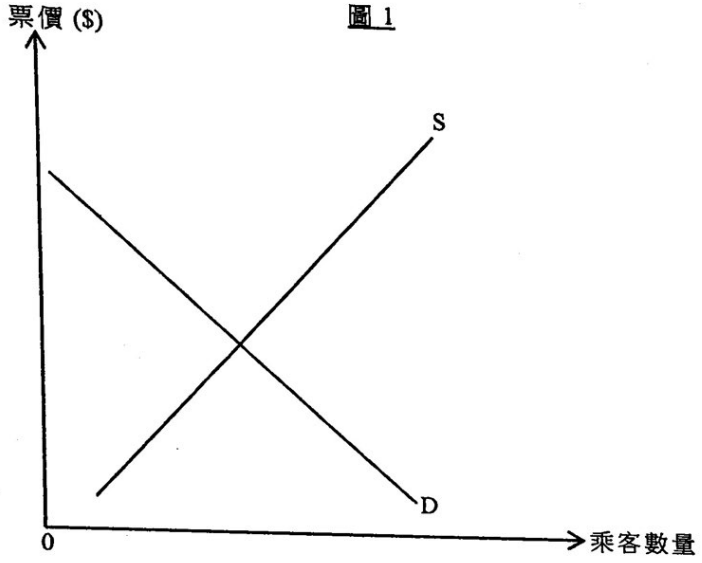

圖 1

在非假日時段，部分高鐵列車有很多的空置座位。以圖 1 輔助，解釋為什麼上述情況可能缺乏效率。 (4 分)

假設高鐵的票價以人民幣計算是固定的。在香港出售的高鐵車票價格（以港元計算）會跟隨人民幣兌港元的匯率而調整。

(c)

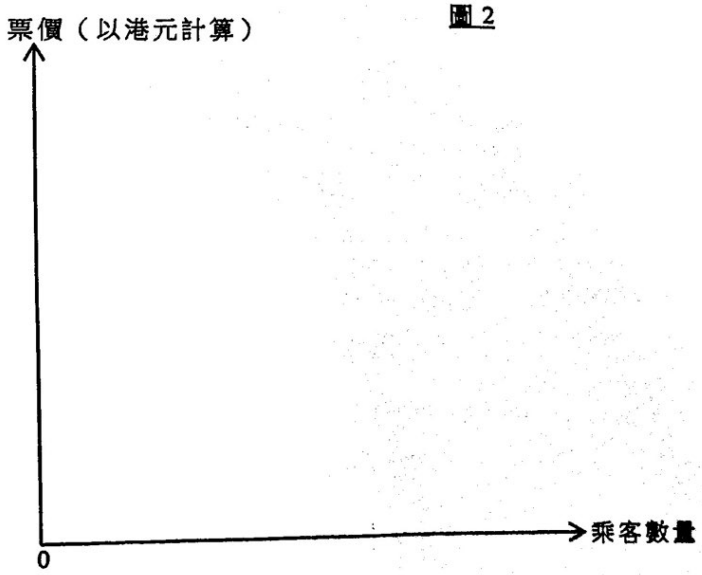

圖 2

「人民幣兌美元貶值會引致在香港出售的高鐵車票的總收入（以港元計算）上升。」以圖 2 輔助，解釋在什麼條件下，這項陳述會是正確的。 (8 分)

寫於邊界以外的答案，將不予評閱。

寫於邊界以外的答案，將不予評閱。

寫於邊界以外的答案，將不予評閱。

Provided by dse.life

寫於邊界以外的答案，將不予評閱。

寫於邊界以外的答案，將不予評閱。

寫於邊界以外的答案，將不予評閱。

Provided by dse.life

12. 中國和美國在 2018 年爆發貿易戰。

資料 A：貿易戰主要發展圖示

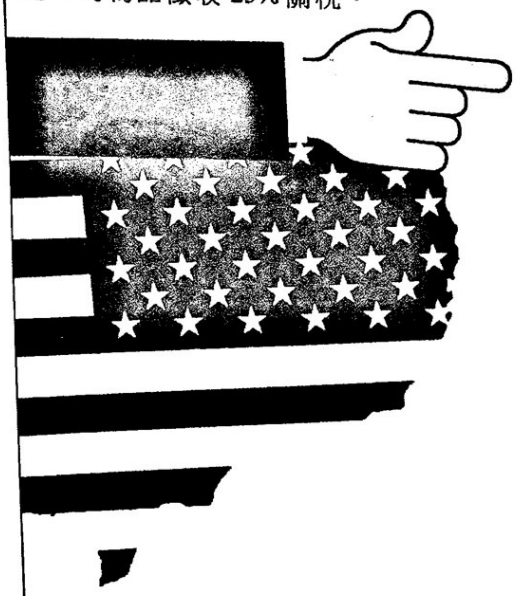

2018 年 4 月：
美國計劃向價值 500 億美元的從中國進口的物品徵收 25% 關稅。

2018 年 7 月：
美國計劃對 2000 億美元的中國進口物品清單開徵額外 10%關稅，其後會增加至25%。

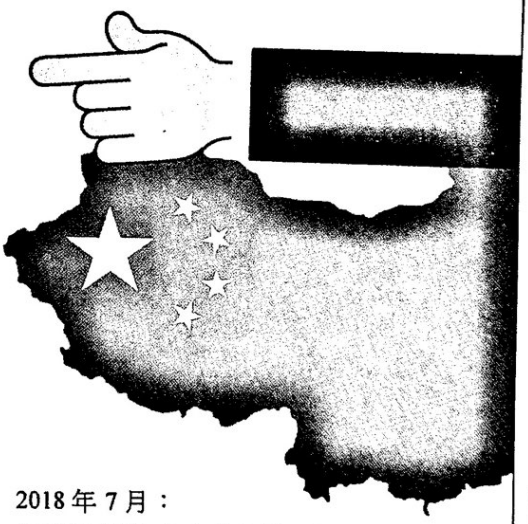

2018 年 4 月：
中國計劃向價值 500 億美元的從美國進口的物品徵收 25% 關稅。

2018 年 7 月：
中國計劃向來自美國的產品（價值600億美元）徵收額外的報復性關稅。

資料 B：香港轉口物品統計

	物品價值	
轉口	2017 年整體轉口	受貿易戰關稅影響的轉口
由內地至美國	2775 億港元	1366 億港元 （涵蓋 2500 億美元中國貨品的兩輪關稅）
由美國至內地	732 億港元	117 億港元 （涵蓋 500 億美元美國貨品的首輪關稅）
總值	3507 億港元	

寫於邊界以外的答案，將不予評閱。

寫於邊界以外的答案，將不予評閱。

寫於邊界以外的答案，將不予評閱。

Provided by dse.life

資料 C：美國 — 香港政策法撮要

美國在經濟和貿易事宜將香港和中國分開處理。

資料 D：對中美貿易戰的一些看法

國際貨幣基金組織的一位代表 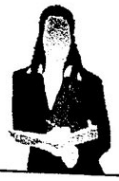	人們對全球兩個最大的經濟體的雙邊磨擦感到非常憂慮。
某香港貿易公司的一位東主 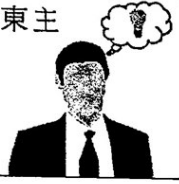	由於公司出口到美國的產品被徵收關稅，我的生意正在虧本！若貿易戰持續下去，我要想想辦法了！
一位經濟學者 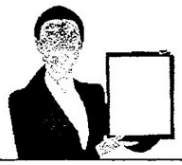	中美貿易糾紛無可避免地影響香港的失業率。
本港股票市場的一位投資者 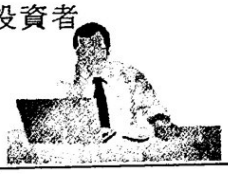	貿易戰開打至今，恒生指數下跌了超過 20%。若特朗普在貿易方面繼續對中國採取強硬態度，他會令我輸很多錢。

(a) 參考資料 A。美國徵收關稅背後的一個可能原因是要減少美國對中國的貿易赤字。

(i) 在一幅供需圖上，標示在貿易戰期間出口到美國的中國物品總市場價值（扣除關稅後）的轉變。 (3 分)
（提示：為了簡化，關稅可假設為從量。）

(ii) 解釋為什麼美國**未必**能成功縮小對中國的貿易赤字。 (3 分)

(b) 參考資料 B 及 C。「由於香港所生產的物品**不受**貿易戰所增加的關稅約束，香港的總出口**不受**影響」。你同意這項陳述嗎？試加以解釋。 (3 分)

考生須以短文形式回答 (c) 部。評分準則包括運用資料及經濟理論、內容切題、鋪排合乎邏輯、以及表達清晰。

(c) 參考以上各項資料並就你對經濟學的認識，討論該貿易戰對香港的影響，包括：

- 總產出
- 稅收
- 其他的經濟變量（可多於一項）

(13 分)

寫於邊界以外的答案，將不予評閱。

寫於邊界以外的答案，將不予評閱。

寫於邊界以外的答案，將不予評閱。

Provided by dse.life

寫於邊界以外的答案，將不予評閱。

寫於邊界以外的答案，將不予評閱。

寫於邊界以外的答案，將不予評閱。

Provided by dse.life

寫於邊界以外的答案，將不予評閱。

寫於邊界以外的答案，將不予評閱。

寫於邊界以外的答案，將不予評閱。

Provided by dse.life

寫於邊界以外的答案，將不予評閱。

乙部完

寫於邊界以外的答案，將不予評閱。

寫於邊界以外的答案，將不予評閱。

Provided by dse.life

丙部 (16 分) 選答**一題**。

13. 葡萄有限公司是某國唯一的智能電話生產商。它採取單一定價。

圖 3

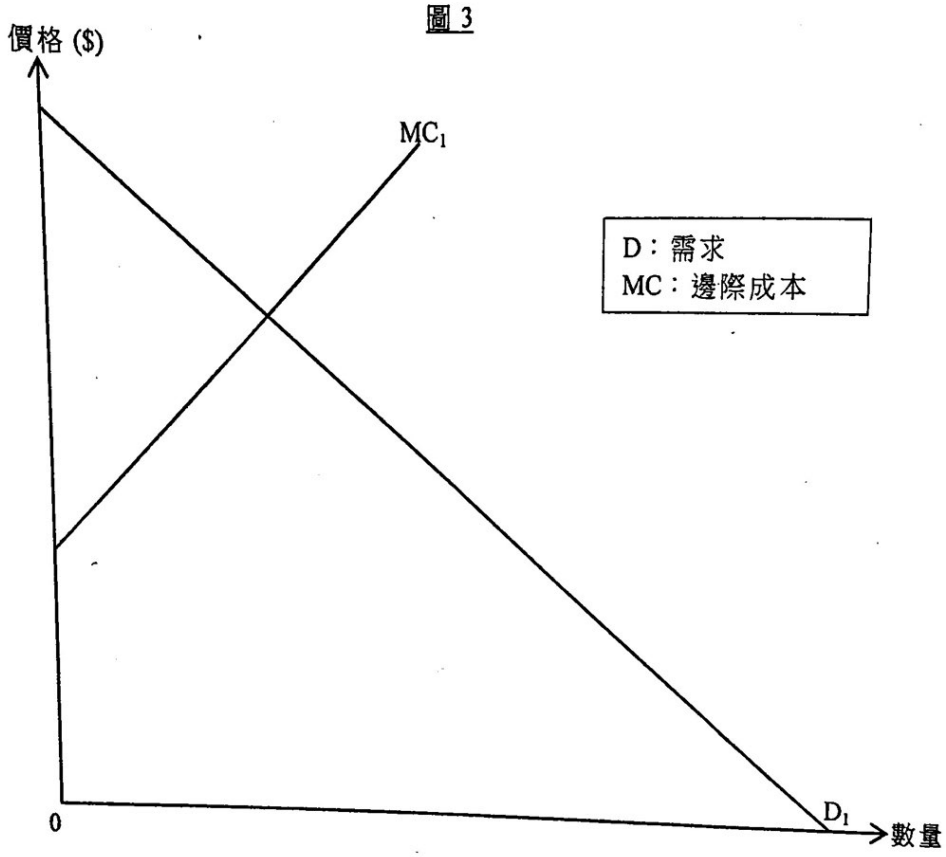

圖 3 顯示葡萄有限公司智能電話的市場。

(a) 解釋利潤極大化的產量和價格是如何決定的。在圖 3，以 Q_1 和 P_1 分別標示該產量和價格。

(4 分)

(b) 科技進步令智能電話的電子零件成本下降。

(i) 在圖 3，以 Q_2 及 P_2 分別標示新的產量和價格。

(ii) 以圖 3 輔助，討論上述轉變對效率的影響。

(5 分)

(c) 葡萄有限公司向學生售賣智能電話，提供 30% 折扣。

(i) 解釋為什麼這做法會構成價格分歧。

(ii) 舉出這種價格分歧可以實施的**兩個**條件。

(4 分)

(d) 檸檬公司是智能電話作業系統的其中一家主要供應商。它要求所有智能電話須預先安裝其網絡瀏覽器作為授權使用其作業系統的條件。指出該種行為會對消費者造成的**兩種**損害。寫出檸檬公司涉及反競爭行為的名稱。

(3 分)

寫於邊界以外的答案，將不予評閱。

Provided by dse.life

寫於邊界以外的答案，將不予評閱。

寫於邊界以外的答案，將不予評閱。

寫於邊界以外的答案，將不予評閱。

Provided by dse.life

14.

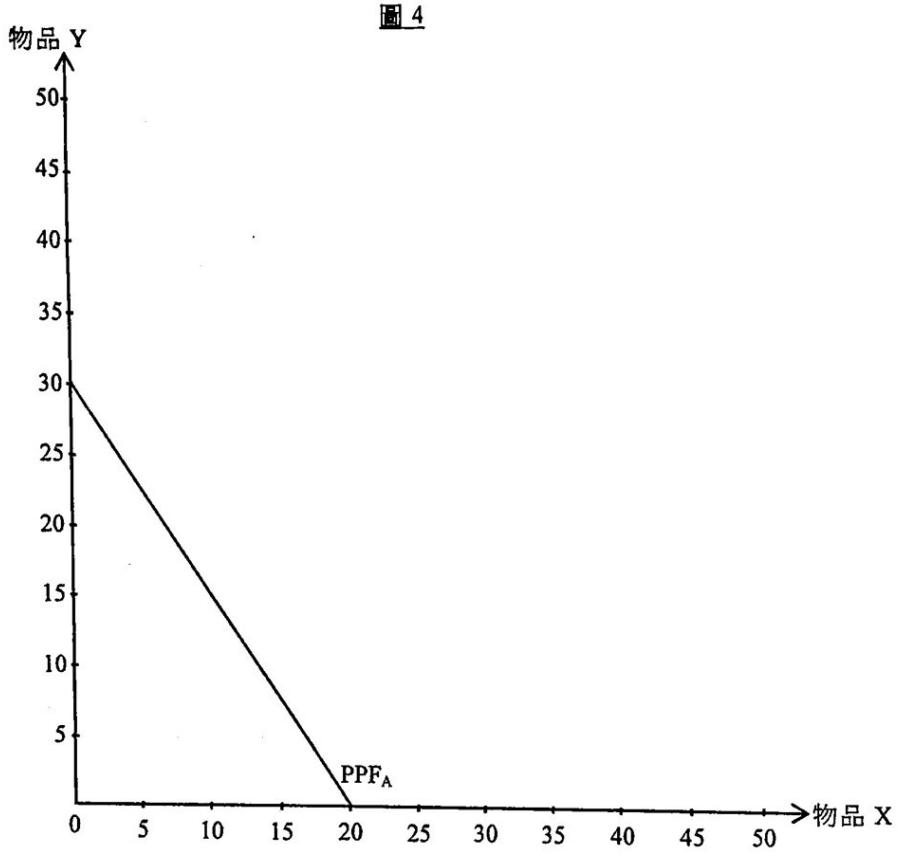

圖 4

圖 4 顯示甲國的生產可能線（PPF_A）。

假設原初每單位物品 X 的國際價格是2 單位的物品Y。

(a) 若甲國參與國際貿易，解釋甲國會出口哪種物品。 (2 分)

假設甲國參與國際貿易，而它總是消費10 單位的物品X。

(b) 以圖4 輔助，計算甲國的總貿易得益。 (5 分)

(c) 在圖4 標示甲國的出口量和進口量。 (2 分)

物品X 的國際價格持續下跌。

(d) 解釋貿易方向是否*必然*維持不變。 (3 分)

甲國的領導人決定採取一項門戶關閉政策，禁止對外貿易、外國遊客到訪和外國工人在甲國工作。

(e) 解釋為什麼甲國的經濟增長會變差。 (2 分)

(f) 除了有關經濟增長的原因，解釋為什麼甲國的經濟發展會變差。 (2 分)

寫於邊界以外的答案，將不予評閱。

寫於邊界以外的答案，將不予評閱。

寫於邊界以外的答案，將不予評閱。

Provided by dse.life

寫於邊界以外的答案，將不予評閱。

寫於邊界以外的答案，將不予評閱。

試卷完

本試卷所引資料的來源，將於香港考試及評核局稍後出版的《香港中學文憑考試試題專輯》內列明。

寫於邊界以外的答案，將不予評閱。

Provided by dse.life