甲部 (50分)

1. 雖然機票和酒店的費用在假日期間通常比較高，但是很多人仍然會到外地旅遊。以機會成本為依據，解釋為什麼旅客在假日期間到外地旅遊***未必***比非假日期間昂貴。 (3分)

2. 去年，彼德營運一家獨資經營的廠商。最近他邀請了保羅和瑪莉成立一家合夥公司，把業務擴展至其他市場。

   (a) 提出**兩個**原因解釋彼德為什麼轉變其廠商的商業擁有權以擴展業務。 (2分)

   (b) 瑪莉投資於該廠商但不會參與其管理。瑪莉屬哪類生產要素？解釋你的答案。 (2分)

寫於邊界以外的答案，將不予評閱。

寫於邊界以外的答案，將不予評閱。

寫於邊界以外的答案，將不予評閱。

Provided by dse.life

請在此貼上電腦條碼

寫於邊界以外的答案，將不予評閱。

3. 深圳已成為中國的「矽谷」。很多高科技廠商，例如騰訊、華為、比亞迪等，均設總部於深圳。解釋高科技廠商能在深圳享有的**兩項**外部規模經濟。 (4分)

寫於邊界以外的答案，將不予評閱。

寫於邊界以外的答案，將不予評閱。

Provided by dse.life

4. 除了教育程度差異以外，解釋可能導致收入不均的兩個因素。 (4分)

5. 流感高峰期間，香港公立醫院的醫護人員人手不足。

(a) 某經濟學者指出：「即使政府大幅增加醫護人員的工資率，該問題仍然難以紓緩。」運用供應／需求彈性的概念，論證他的陳述。 (3分)

(b) 為了減輕醫護人員的壓力，政府計劃招聘退休醫護人員重投公立醫院工作。解釋該措施將如何影響香港的失業率。 (4分)

寫於邊界以外的答案，將不予評閱。

寫於邊界以外的答案，將不予評閱。

寫於邊界以外的答案，將不予評閱。

Provided by dse.life

請在此貼上電腦條碼

6. 政府建議利得稅制度作出以下的轉變：

利潤	現行稅制	新的兩階稅制
首 2 000 000 元	16.5%	8.25%
餘額		16.5%

(a) 以上稅制的轉變會否***必然***令利得稅收入下降？試加解釋。 (4 分)

(b) 依據亞當史密所提出的**一項**賦稅原則，評價以上稅制轉變。 (2 分)

寫於邊界以外的答案，將不予評閱。

寫於邊界以外的答案，將不予評閱。

寫於邊界以外的答案，將不予評閱。

Provided by dse.life

7. (a) 以下是某銀行系統的資產負債表。

資產（百萬元）		負債（百萬元）	
儲備	500	存款	2000
貸款	1500		

原初銀行持有 100 百萬元超額儲備，而公眾持有 100 百萬元現金。假設中央銀行向公眾購買價值 40 百萬元的政府債券。

(i) 計算新的貨幣基礎。列示你的計算。 (2分)

(ii) 在兩項假設下，貨幣供應的實際轉變會相等於貨幣供應的最大可能轉變。寫出這**兩項**假設。 (2分)

(iii) 計算貨幣供應的最大可能轉變。列示你的計算。 (4分)

(b) 根據貨幣量理論，推斷中央銀行在公開市場購買政府債券對物價水平的影響。寫出要達至你的結論所需要的假設。 (4分)

寫於邊界以外的答案，將不予評閱。

寫於邊界以外的答案，將不予評閱。

Provided by dse.life

請在此貼上電腦條碼

寫於邊界以外的答案，將不予評閱。

寫於邊界以外的答案，將不予評閱。

寫於邊界以外的答案，將不予評閱。

Provided by dse.life

8. 假設中國和日本生產玩具和成衣所需的勞力如下：

	1 單位玩具	1 單位成衣
中國	10 工時	2 工時
日本	8 工時	4 工時

(a) 分別計算中國和日本生產一單位玩具的機會成本。 (2 分)

(b) 寫出比較優勢原理。根據這原理，解釋哪個國家會出口玩具。 (3 分)

(c) 假設每交易一單位玩具的運輸成本是 0.1 單位的成衣，該成本須由兩國平均分擔。指出能令兩國在交易中互利的貿易比率範圍。 (2 分)

寫於邊界以外的答案，將不予評閱。

寫於邊界以外的答案，將不予評閱。

Provided by dse.life

請在此貼上電腦條碼

9.

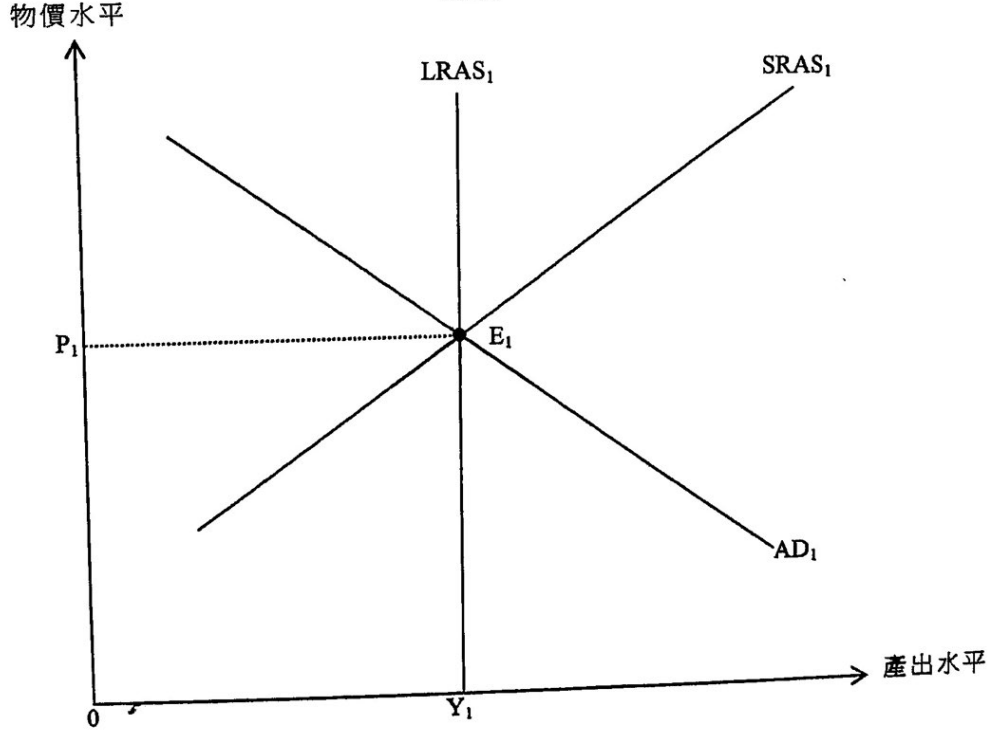

高鐵計劃（香港段）預計在 2018 年完工。屆時香港和內地不同城市之間的預計車程會縮短。以下是對高鐵計劃的一些意見。

政府官員

基建的改善會促進香港整體經濟發展。

中小企東主

我們預期高鐵可為本港帶來更多內地旅客。

假設本港經濟在 E_1 運作。參考以上意見，在圖一顯示為什麼在高鐵計劃完工後，本港的物價水平在長期可能上升。 (3 分)

圖一

甲部完

寫於邊界以外的答案，將不予評閱。

寫於邊界以外的答案，將不予評閱。

寫於邊界以外的答案，將不予評閱。

Provided by dse.life

乙部 (54分)

10. 香港的外籍家庭傭工在兩年合約期間獲支付每月港幣 $4410 的最低工資。

(a) 解釋為什麼外籍家庭傭工是按月計薪，而非以件計薪。 (2分)

(b) 若在合約期間出現非預期的通脹，哪一方（僱主還是外籍家庭傭工）會有損失？試加解釋。 (2分)

(c)

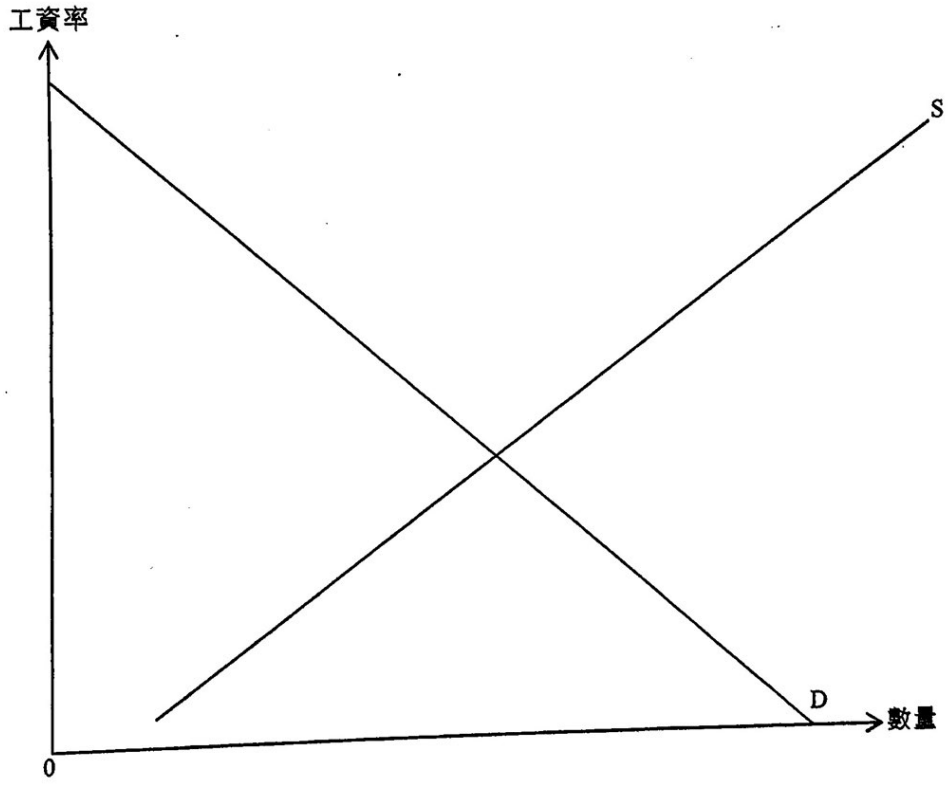

假設香港外籍家庭傭工市場的最低工資是有效的。以圖二輔助，解釋這如何可能引致經濟缺乏效率。 (4分)

圖二：香港的外籍家庭傭工

有報導指內地將向來自菲律賓的女傭開放市場，所給予的薪金為香港外籍家庭傭工最低工資的數倍。

(d) 香港部分僱主聲稱：「內地向菲律賓女傭開放市場後，即使我們給予外籍家庭傭工較高的工資，香港仍會出現外籍家庭傭工不足的情況。」以圖二輔助，解釋為什麼上述聲稱可能是正確的。 (6分)

(e) 除外籍家庭傭工不足之外，提出香港外籍家庭傭工市場在內地向菲律賓女傭開放市場後可能出現的一個現象。 (1分)

寫於邊界以外的答案，將不予評閱。

Provided by dse.life

請在此貼上電腦條碼

寫於邊界以外的答案，將不予評閱。

寫於邊界以外的答案，將不予評閱。

寫於邊界以外的答案，將不予評閱。

Provided by dse.life

寫於邊界以外的答案，將不予評閱。

11. 為了發展核武並增強軍力，Z國把投放在國防的政府開支份額由 10% 提高至 20%，而且所有 20-25 歲的男性都要被徵召入軍隊兩年。

為此，聯合國通過一項決議，對 Z 國大部分的出口物品實施禁運，以應對 Z 國不斷增加的軍事威脅。

分析上述情況對 Z 國以下方面的影響：

- 一般生活水平
- 短期總產出
- 國際收支平衡

(10分)

寫於邊界以外的答案，將不予評閱。

Provided by dse.life

寫於邊界以外的答案，將不予評閱。

寫於邊界以外的答案，將不予評閱。

Provided by dse.life

12. 旅遊業是本港其中一項「支柱產業」。

資料一：從某預訂酒店網站上搜尋的結果

酒店 A 九龍尖沙咀東部	☆☆☆☆☆ 30 平方米 2 張單人床	免費取消	**立即預訂！** HK$2100 或 RMB¥1750
酒店 B 九龍尖沙咀東部	☆☆☆☆☆ 32 平方米 2 張單人床 免費無線上網	不可退款	**立即預訂！** HK$2040 或 RMB¥1700

資料二：2016 年香港旅遊業的統計資料

	2016 年	與 2015 年比較 (%)
內地旅客	4 280 萬	-6.7%
旅客總數	5 665 萬	-4.5%
與入境旅遊相關的總消費	HK 2 962 億元	-10.1%

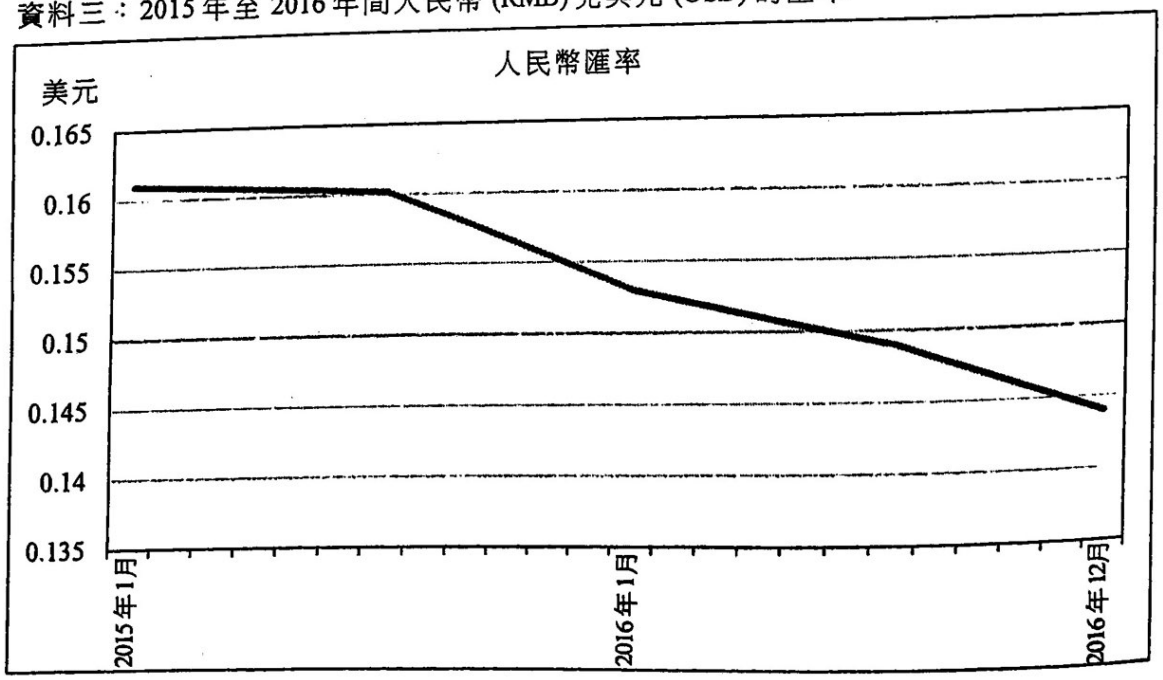

資料三：2015 年至 2016 年間人民幣 (RMB) 兌美元 (USD) 的匯率

Provided by dse.life

(a) 參考資料一，提出**兩項**理由解釋為什麼香港酒店業的市場結構**不屬**完全競爭。(4分)

(b) 在資料一，人民幣發揮哪**兩項**貨幣的功能？試加解釋。 (4分)

(c) 參考資料二，「與入境旅遊相關的總消費」屬本港本地生產總值中的哪一個組成部分？ (1分)

(d) 某記者指出：「人民幣兌美元匯率的改變是導致與入境旅遊相關的總消費改變的一項主要因素。」根據資料二及三，論證他的陳述。 (6分)

寫於邊界以外的答案，將不予評閱。

寫於邊界以外的答案，將不予評閱。

寫於邊界以外的答案，將不予評閱。

Provided by dse.life

13.

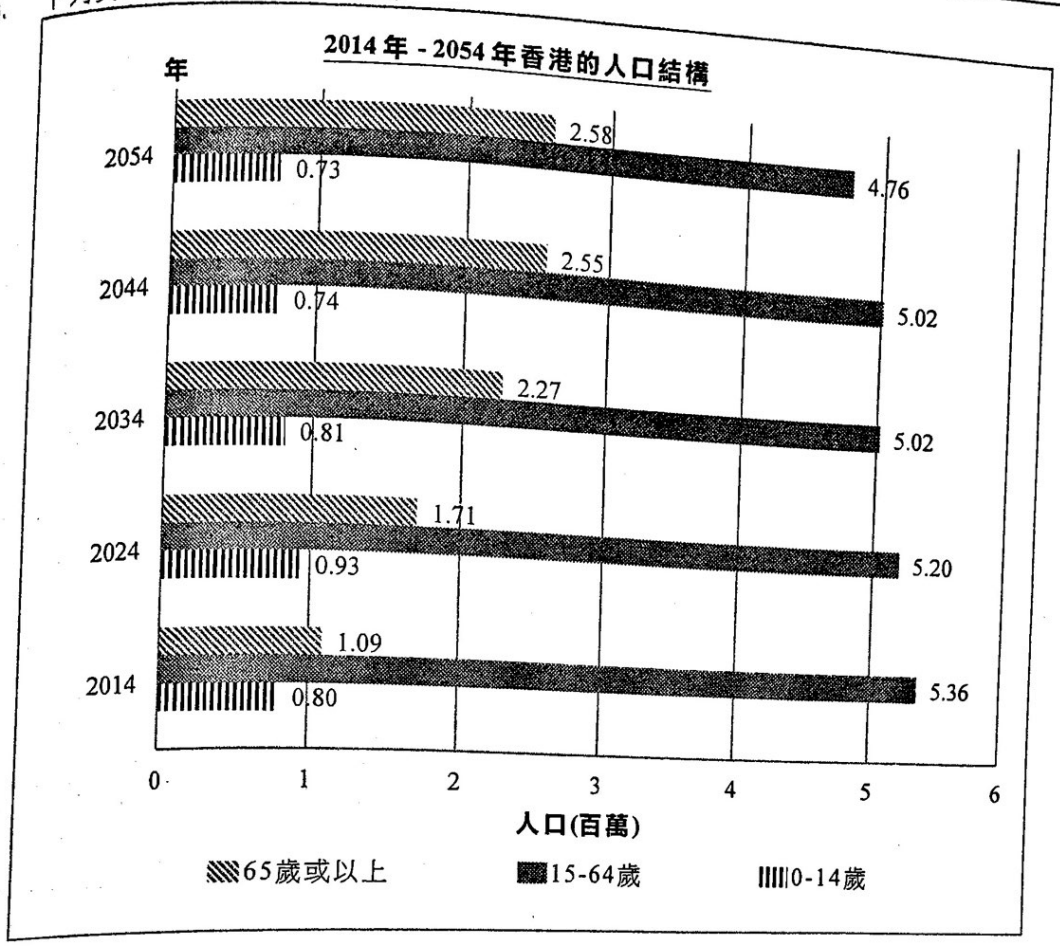

下列資料顯示香港的人口推算。

(a) 參考以上資料，簡單討論人口結構的改變對未來在下列各項的可能影響：

(i) 潛在產出

(ii) 財政結餘

(5分)

(b) 有鑑於本港的人口推算，政客提出以下措施：

(i) 對廠商提供補貼以改善生產技術

(ii) 輸入更多工人

分析以上兩項措施如何分別影響平均勞工生產力。 (5分)

(c) 小恩是一名本地中六畢業生，她正考慮於本港選讀小學教育或護士課程。若將來的收入是其主要的考慮，你會向她推介哪一課程？參考以上資料，解釋你的選擇。 (4分)

.....

.....

.....

.....

寫於邊界以外的答案，將不予評閱。

界以外的答案，將不予評閱。

Provided by dse.life

寫於邊界以外的答案，將不予評閱。

乙部完

寫於邊界以外的答案，將不予評閱。

Provided by dse.life

丙部 (16 分) 選答**一題**。

14. 本港的汽油市場由五家油公司所支配，分別是埃索、蜆殼、加德士、中石化及中石油。

資料：取材自香港競爭事務委員會的一份報告

> 即使隸屬不同油公司，所有加油站經常訂立相同的價格。此外，汽油市場只出售「98 辛烷值」的汽油 ——— 屬最昂貴的一種。其他辛烷值較低並較廉宜的汽油卻沒有在本港出售。

(a) 寫出**一項**可能在上述資料出現的反競爭行為的名稱。指出該行為可能對消費者造成的**兩種**損害。 (3 分)

(b) 提出另**一項**原因，解釋油公司會有在資料中所述的行為，而非指控他們進行反競爭行為。 (2 分)

圖三

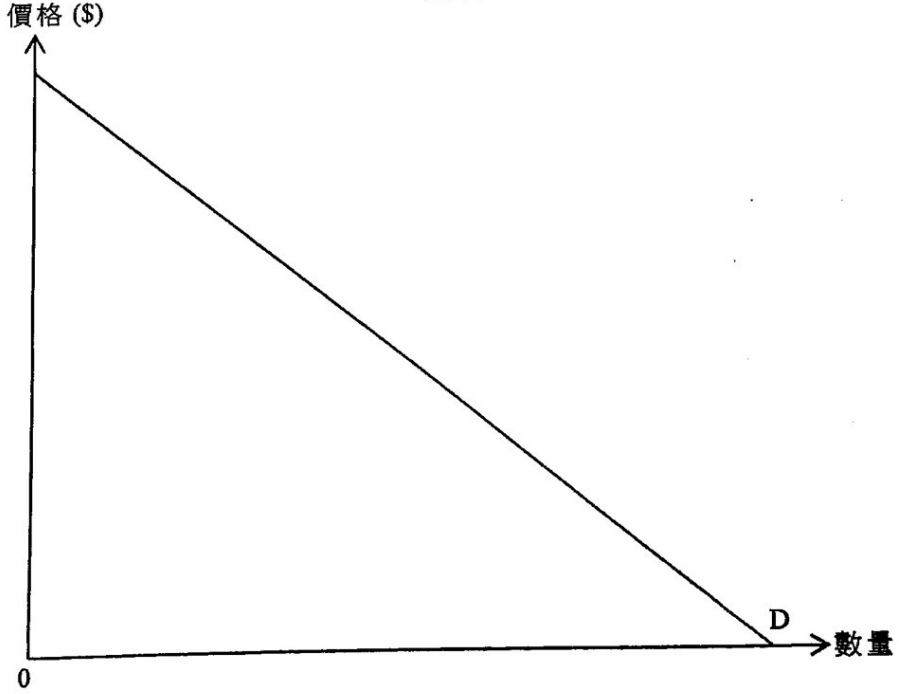

圖三顯示香港一家享有專營權的巴士公司所面對的需求曲線。為簡化情況起見，假設燃油的成本是生產的唯一成本，而該公司採用單一定價。

(c) 在圖三標示利潤極大化的產出水平為 Q_M 及價格為 P_M。 (3 分)

假設所有油公司都大幅提高燃油的價格。

(d) 在圖三分別以 P_2 和 Q_2 標示新的價格和交易量。在圖三標示在燃油加價後的效率損失。 (3 分)

(e) 個案 1： 該巴士公司向 65 歲或以上長者收取每程 $2 的車費。
個案 2： 該巴士公司對所有乘客提供回程折扣優惠。
上述兩個個案分別構成價格分歧嗎？試加解釋。 (5 分)

寫於邊界以外的答案，將不予評閱

Provided by dse.life

寫於邊界以外的答案，將不予評閱。

寫於邊界以外的答案，將不予評閱。

寫於邊界以外的答案，將不予評閱。

Provided by dse.life

15.

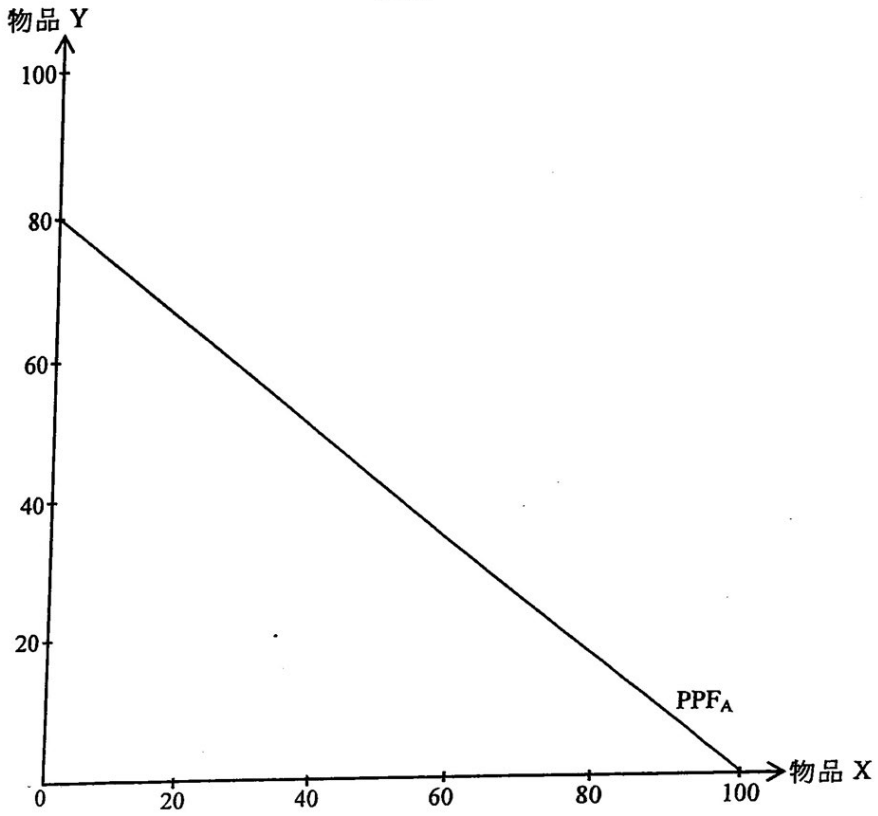

圖四顯示甲國的生產可能線 (PPF_A)。

圖四

甲國和其貿易夥伴乙國皆生產物品 X 和物品 Y。甲國擁有 50 單位資源，而乙國擁有 30 單位資源。乙國需要 1 單位的資源生產 1 單位的物品 X，及 0.5 單位的資源生產 1 單位的物品 Y。

(a) 在圖四繪畫乙國的生產可能線 (PPF_B)。 (1 分)

(b) 解釋哪國生產物品 X 享有絕對優勢。 (3 分)

(c) 兩國進行貿易，其貿易比率是 1X = 1Y。另外，貿易後乙國消費相同數量的物品 X 和物品 Y。在圖四中標示：

(i) 乙國在專門化生產後的生產點 (P_B) (1 分)

(ii) 乙國在貿易後的消費可能線 (CPF_B) 及消費點 (C_B) (2 分)

(iii) 甲國的消費可能線 (CPF_A)、進口量和出口量 (3 分)

(d) 解釋下列的政策會否令一個國家的人類發展指數 (HDI) 上升。

(i) 政府關閉對環境有害的發電廠和工廠。 (3 分)

(ii) 政府給予所有非法入境者公民的身份，令他們可以合法地在該國居留和工作。 (3 分)

寫於邊界以外的答案，將不予評閱。

寫於邊界以外的答案，將不予評閱。

寫於邊界以外的答案，將不予評閱。

Provided by dse.life

寫於邊界以外的答案，將不予評閱。

寫於邊界以外的答案，將不予評閱。

試卷完

本試卷所引資料的來源，將於香港考試及評核局稍後出版的《香港中學文憑考試試題專輯》內列明。

寫於邊界以外的答案，將不予評閱。

Provided by dse.life