香 港 考 試 及 評 核 局

2 0 1 9 年 香 港 中 學 文 憑 考 試

中國歷史　試卷一

兩小時十五分鐘完卷(上午八時三十分至上午十時四十五分)

考生須知

(一)　本試卷共分兩部分，第一部分為必答題，各考生均須作答。第二部分分甲、乙兩部，各設三題，考生須於每部各選答一題。

(二)　全部答案寫在答題簿內，**每題(非指分題)必須另起新頁作答。**

考試結束前不可
將試卷攜離試場

Provided by dse.life

第一部分：此題必答，設問內容涵蓋甲、乙部，佔40分。

1. **資料一：**

牧野一戰，周人只是推翻商的中央政府。對於商朝的廣土眾民和舊有的諸侯國，並未能直接加以征服。因此周室在克商的初期，對商人採取懷柔政策。與懷柔政策同時並進的，是武裝移民和軍事佔領，周室把一部分新得的領土，交給它的親屬、姻戚和功臣，由他們建立新國，並以武力作有效的控制。

武王克殷後七年而死，嗣子成王年幼，由王叔周公旦攝政。管蔡二叔不服，挾持武庚，聯合舊諸侯國奄和淮水下游的外族淮夷等，背叛周室。周公親自東征，用兵三年，才削平這場大亂。大難削平之後，周公對當時的政治局面，作出幾項重要安排。這一來周的版圖大為擴張，而商的殘餘勢力，也在周人的嚴密控制之下。

改寫自傅樂成《中國通史》

資料二：西周第一次封建圖

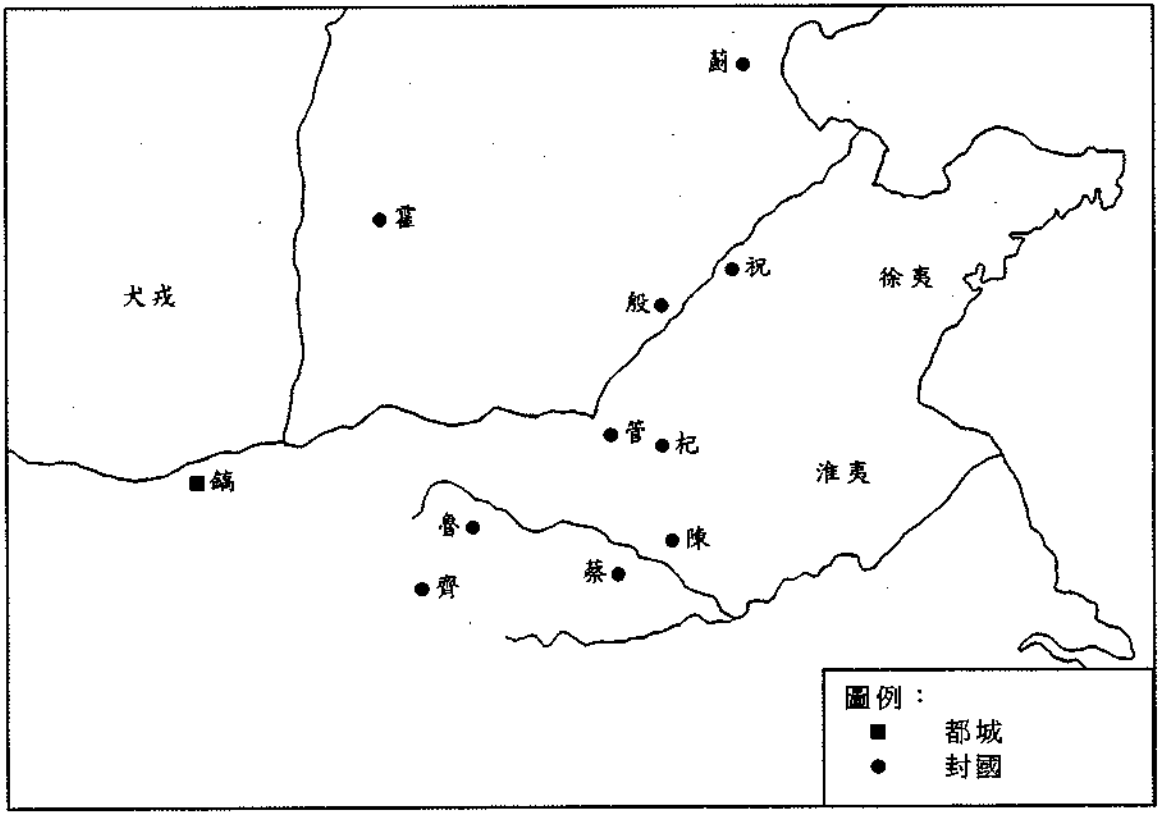

根據學管《中國歷史地圖大圖鑑》及錢穆《國史大綱》整理

Provided by dse.life

資料三：西周第二次封建圖

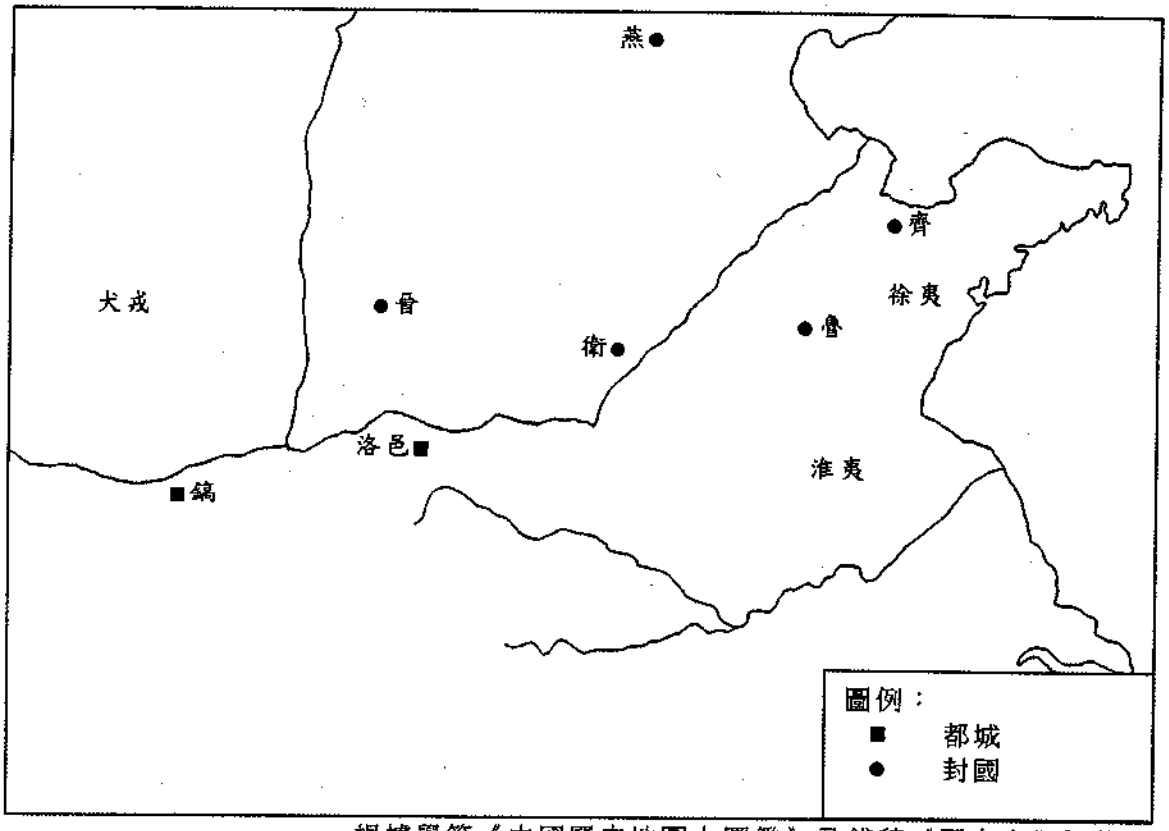

根據學管《中國歷史地圖大圖鑑》及錢穆《國史大綱》整理

(a) (i) 根據資料一，周初兩次分封，是要解決哪些相同的管治問題？試舉出其中兩項，並加以解釋。(6分)

(ii) 根據資料一，第一次分封採用了哪兩項政策？(2分)並根據資料二，舉出兩項政策的相關安排。(4分)

(iii) 根據資料一、資料二和資料三，西周如何通過兩次分封促成疆土開拓及民族摶成？試援引史實，加以解釋。(8分)

Provided by dse.life

資料四：「文化大革命」時期的兩張海報

海報一：

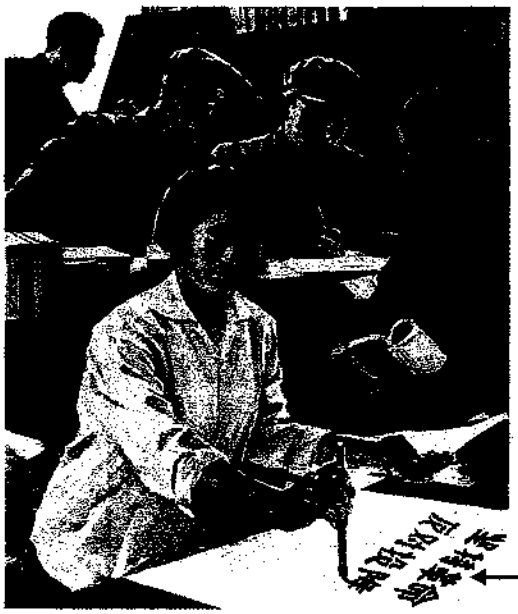

堅持革命
反對投降

開展對《水滸》的評論

海報二：

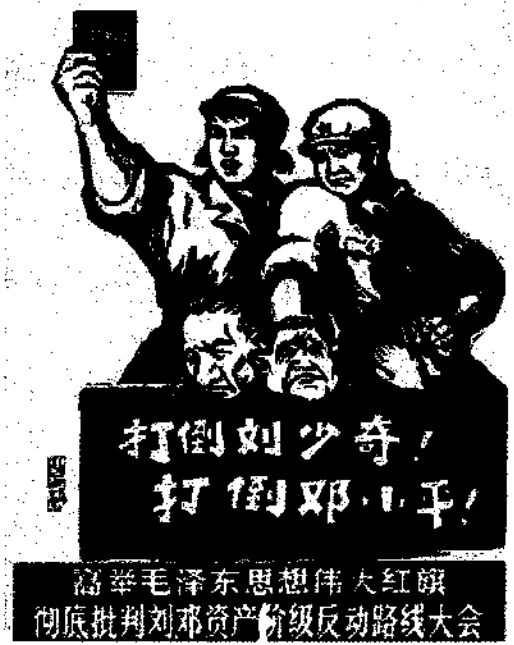

打倒劉少奇！
打倒鄧小平！

高舉毛澤東思想偉大紅旗
徹底批判劉、鄧資產階級反動路線大會

Provided by dse.life

資料五：改革開放時期的海報

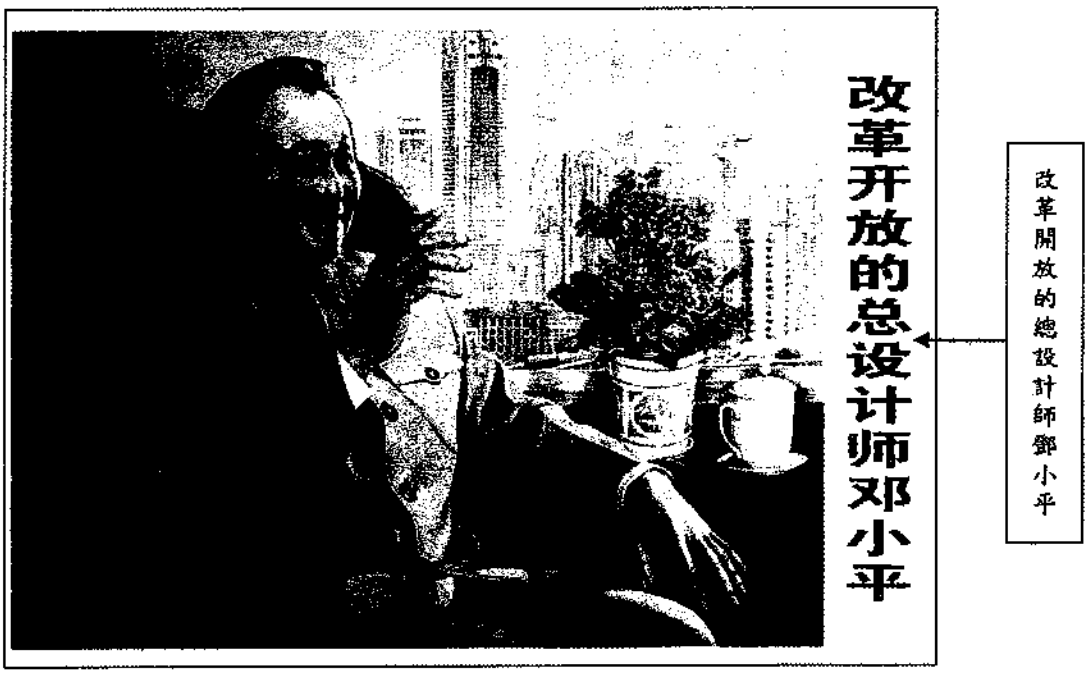

(b) (i) 資料四兩張海報所涉及的事件分別在以下哪個時段發生？試把正確答案的數字寫在答題簿內。(2分)

時段①	時段②	時段③
1966年 – 1969年	1969年 – 1973年	1973年 – 1976年

(ii) 根據資料四，鄧小平分別被指控什麼罪名？(2分)

(iii) 資料四兩張海報所涉及的事件屬什麼性質？試援引史實，以「權力鬥爭」或「路線鬥爭」加以解釋。(6分)

(iv) 與資料四海報二比較，資料五鄧小平的地位有何不同？(1分)試從海報找出證據支持你的看法。(1分)

(v) 為什麼鄧小平會被稱為「改革開放的總設計師」？試援引改革開放的兩項措施，加以解釋。(4分)

(vi) 以海報作為分析歷史的資料，有什麼用途及局限？試各舉一項，加以說明。(4分)

Provided by dse.life

第二部分：分甲部及乙部，考生須於每部各選答一題，共答兩題，每題佔 25 分。
甲部：上古至十九世紀中葉（下列三題，選答一題）

2. **資料一：**

> 十六國時期，隨着騎馬民族的南下，把畜牧及其他生產技術帶到中原地區。隨着胡漢雜居，大量胡物胡俗在中原推廣。
>
> 北魏孝文帝認為鮮卑人漢化的程度，尚不夠徹底，因此頒行許多有關漢化的措施，其重要者如下：禁止胡語，禁止歸葬，改變姓氏。

改寫自樊樹志《國史概要》和傅樂成《中國通史》

資料二：

> 原因一：南朝的君主多半是具有實力者，他們不願意與門閥共治，因此紛紛採取削奪門閥權力、強化君權的做法，如此便造成門閥的衰微。
>
> 原因二：南朝世族的暮氣益深，擅長政事的業已絕少，知兵者更不可得。因此軍政實權都落入寒門之手，世族在政治上變成擺設。

改寫自鄭欽仁等編著《魏晉南北朝史》和傅樂成《中國通史》

(a) 根據資料一，並援引史實，闡述十六國至北朝時期漢胡融和的概況。(10分)

(b) 南朝時期士族由盛轉衰，你認為資料二哪一個原因較為重要？試援引史實，加以析論。(15分)

3. **資料一：**

> (唐玄宗)自以為從此天下太平，大功告成，驕奢淫逸之欲遂起，怠惰不理政事習慣形成；宰相可以為所欲為，遺將尾大不掉難控。安史之亂的爆發，是玄宗驕奢淫逸，政治腐敗的結果。

改寫自楊希義、牛致功新撰《唐書》

資料二：

> 「如果說李林甫是『養成天下之亂』，那麼楊國忠便是『終成其亂』。」

樊樹志《國史概要》

資料一和資料二分析了唐玄宗、李林甫和楊國忠在導致安史之亂爆發須負上的責任。你同意資料一和資料二的觀點嗎？試援引史實，加以評論。(25分)

Provided by dse.life

4. **資料一：**

> 宋的國策，簡言之是強幹弱枝。其基本原則，是中央集權，使中央的各項權力如軍、政、財、法等權都超越地方。

改寫自傅樂成《中國通史》

資料二：

> A：這是在清朝雍正年間創立的一個新機關，主要原因則是對西北準噶爾用兵的關係。從雍正年間設立，一直至宣統三年，成為清代中央最高權力機關。
>
> B：雍正年間，清世宗以臣工的奏報與他自己的御批作為迫使官員實心辦事與監視官員言動的一種統馭工具。

改寫自陳捷先《明清史》

(a) 根據資料一，並援引史實，闡析北宋如何落實強幹弱枝的國策。(15分)

(b) 根據資料二，並援引史實，闡述雍正帝如何藉着A(機關)和B(制度)以加強君主集權。(10分)

Provided by dse.life

乙部：十九世紀中葉至二十世紀末（下列三題，選答一題）

5. **資料一：**《馬關條約》失地及開放商埠圖

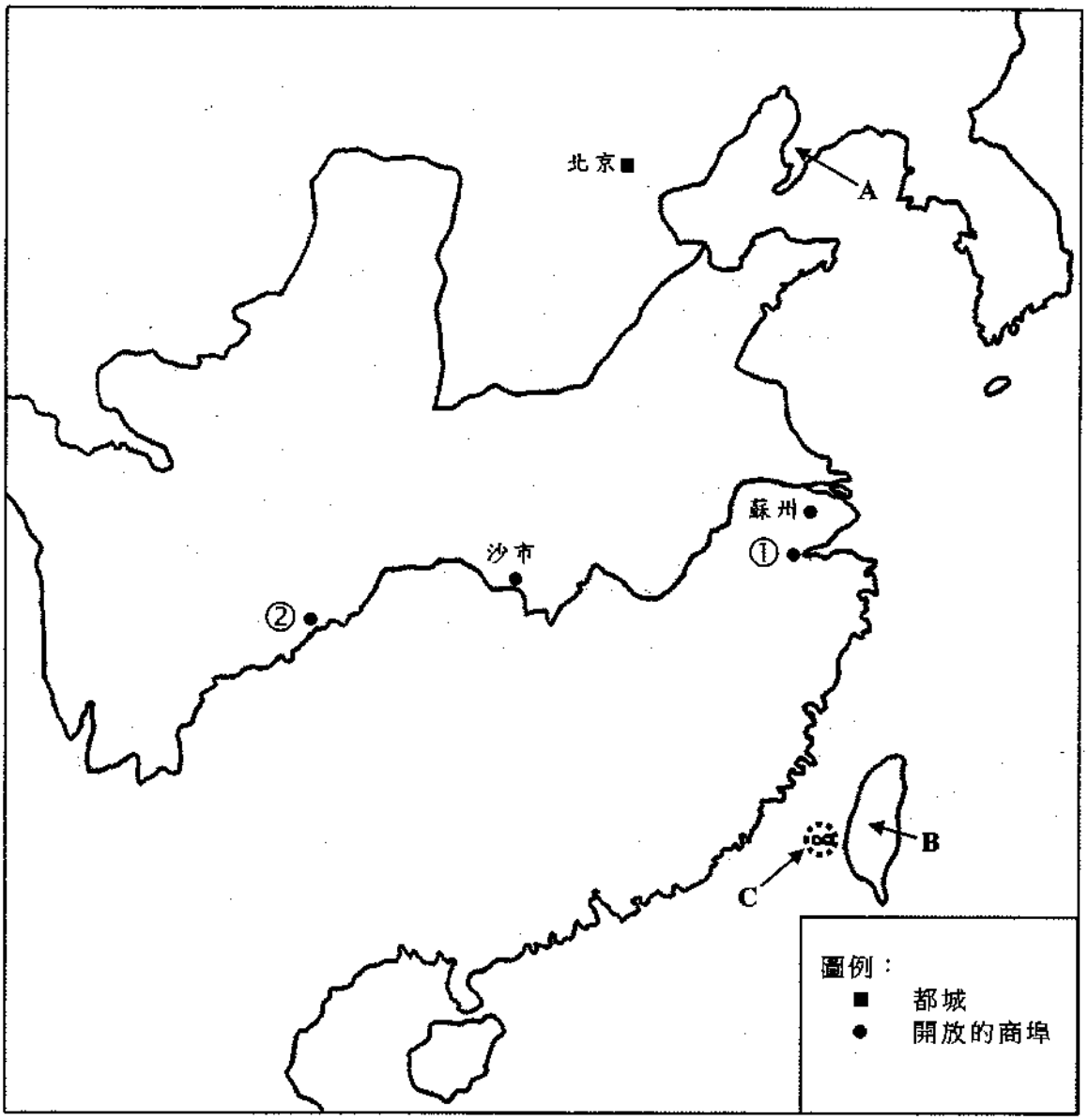

根據張海鵬《中國近代史稿地圖集》和郭廷以《近代中國史綱》整理

Provided by dse.life

資料二：1898年法國出版的漫畫

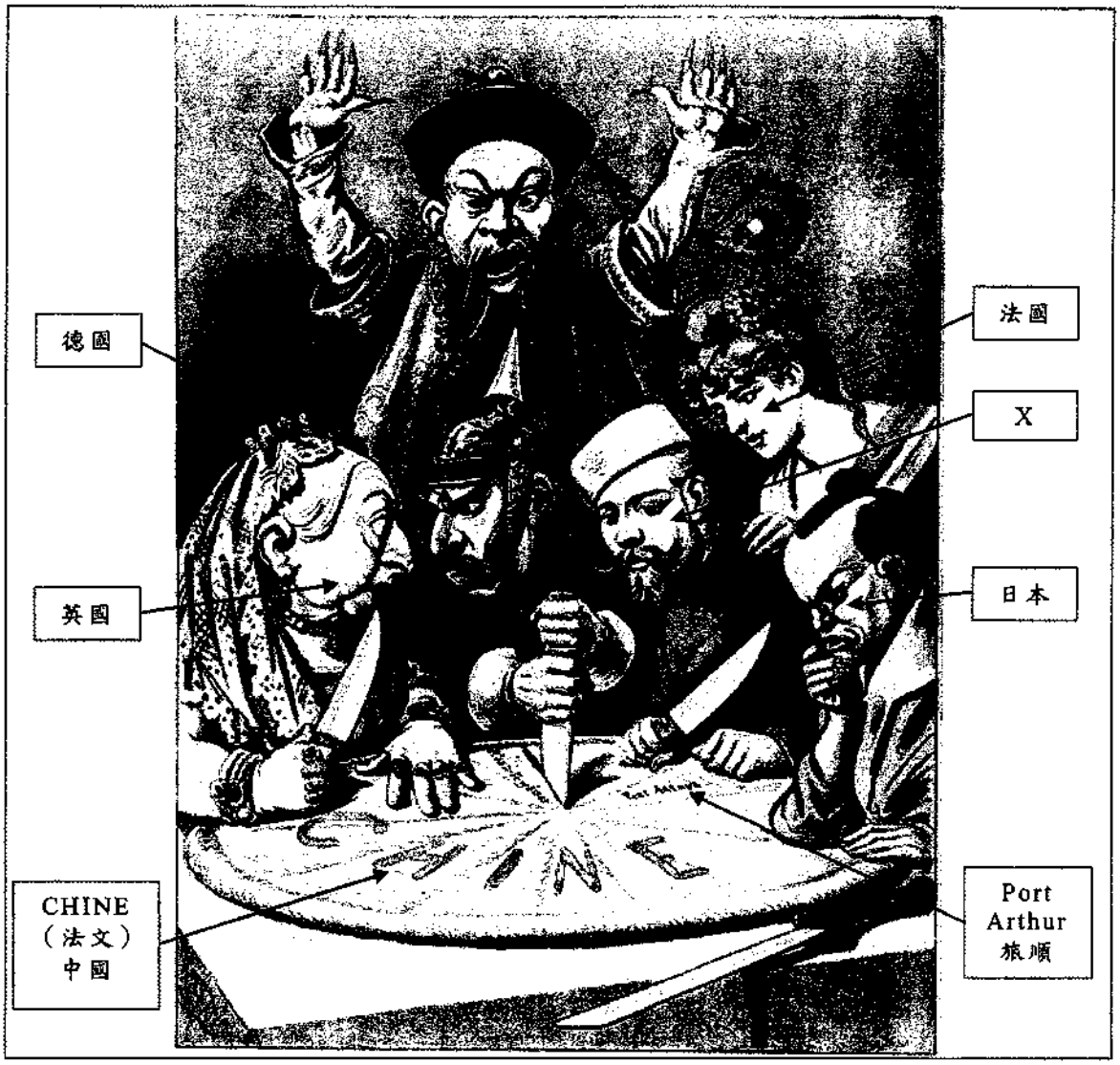

資料三：

「規模太廣，……同志太孤，……而上又無權，安能有成？」

郭廷以《近代中國史綱》

(a) (i) 1895年，中國在甲午戰爭中戰敗，簽署《馬關條約》。根據資料一，在答題簿內寫出A、B和C代表的失地，以及①和②代表的開放商埠。(5分)

(ii) 資料二反映哪一宗歷史事件？試從資料二找出一項證據支持你的看法。(2分)

(iii) 承上題，X代表哪一個國家？試從資料二找出一項證據支持你的看法。(2分)

(b) 根據資料一和資料二，並援引史實，分析清廷推行維新運動的背景。(6分)

(c) 根據資料三，並援引史實，分析維新運動失敗的原因。(10分)

Provided by dse.life

6. **資料一：**

國民政府失敗的原因：
一、虛有其表的軍事力量
二、通貨膨脹和經濟崩潰
三、失卻民心和政府威信

改寫自徐中約《中國近代史》

資料一的觀點是否足以解釋國民政府在內戰(1946-1949年)戰敗的原因？試援引史實，加以析論。(25分)

7. **資料一：**

圖一

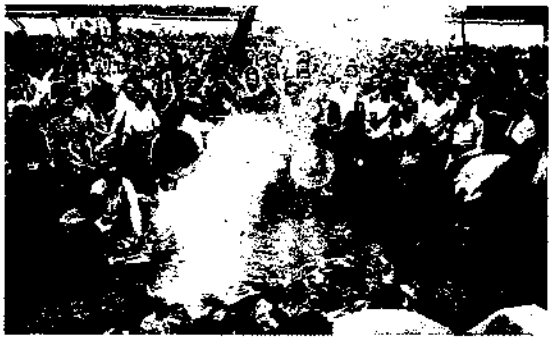

1951年，農民焚燒地主的土地契約書

圖二

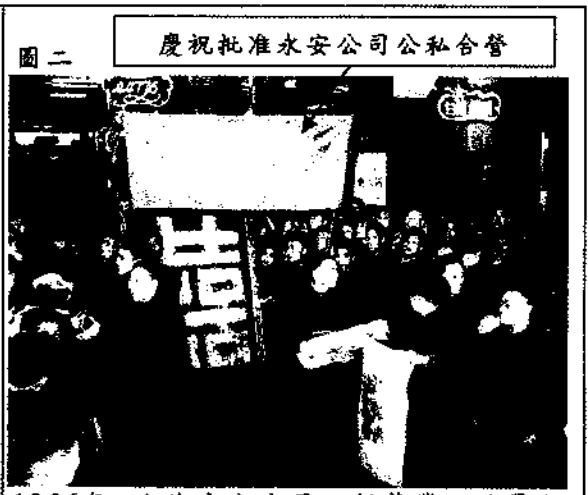

1956年，上海永安公司一個營業日的早上

圖三

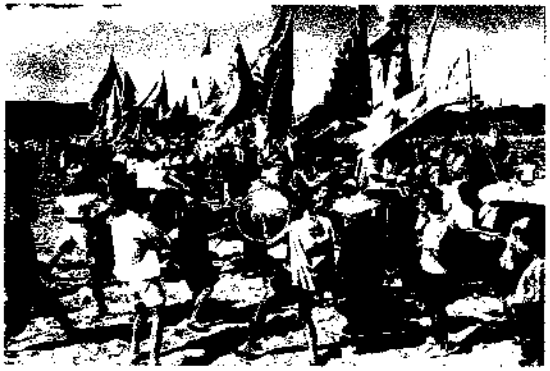

1958年，社員慶祝公社成立

Provided by dse.life

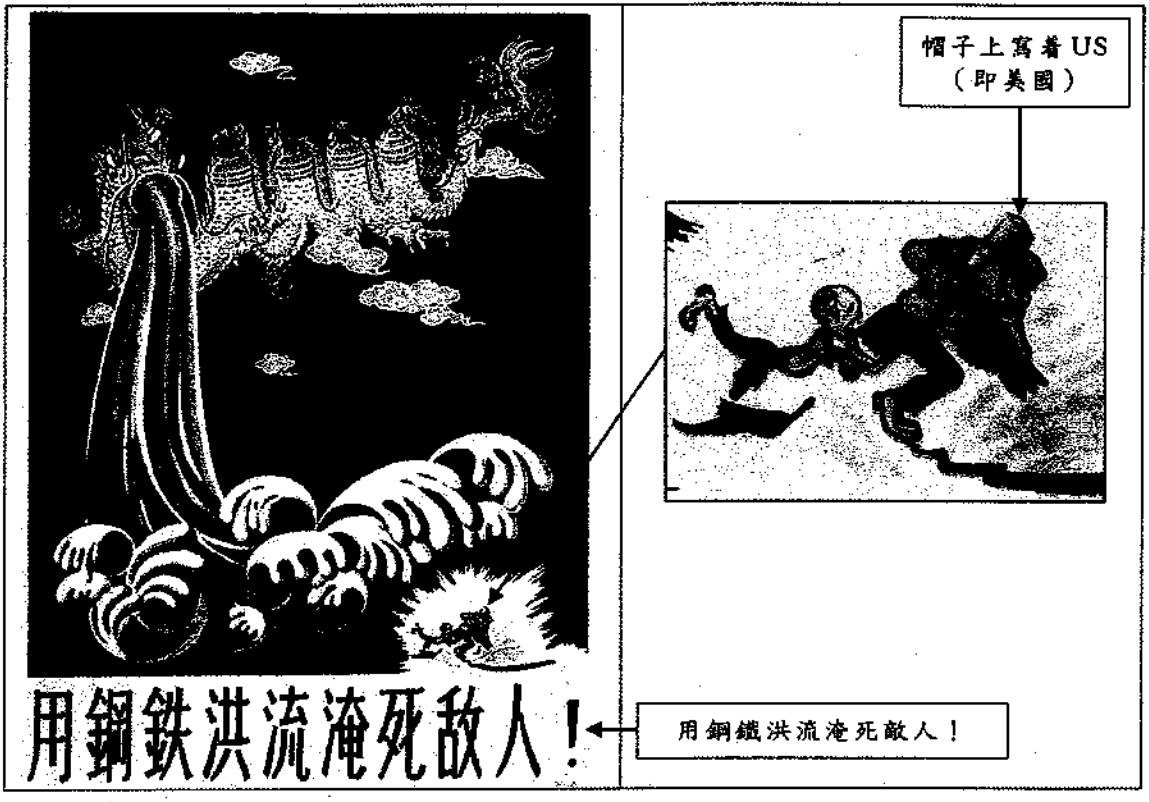

資料二：1958年的海報

資料三：1957年的若干經濟數據

「工農業總產值1241億元，……比1952年增長67.8%。……鋼535萬噸，增長296%；……發電量193億千瓦時，增長164%；糧食19505萬噸，增長19%；棉花164萬噸，增長25.8%；……基本建設投資總額143.32億元，增長229%。」

www.gov.cn

(a) (i) 資料一的圖一、圖二和圖三分別與以下哪個項目相關？把圖片編號連同答案代表的英文字母寫在答題簿內。(3分)

A. 推行土地改革
B. 成立人民公社
C. 實行公私合營

(ii) 資料一圖一和圖三兩個項目的土地所有權有什麼不同？(2分)

(b) 資料一的圖一和圖三兩個項目分別為經濟及社會帶來什麼影響？試援引史實，加以分析。(10分)

(c) 根據資料一圖二、資料二和資料三，並援引史實，分析三面紅旗出現的原因。(10分)

－試卷完－

本試卷所引資料的來源，將於香港考試及評核局稍後出版的《香港中學文憑考試試題專輯》內列明。

Provided by dse.life